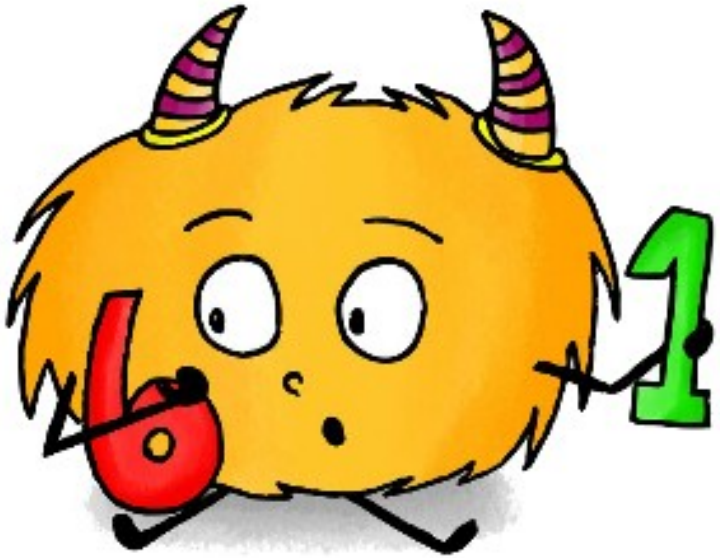

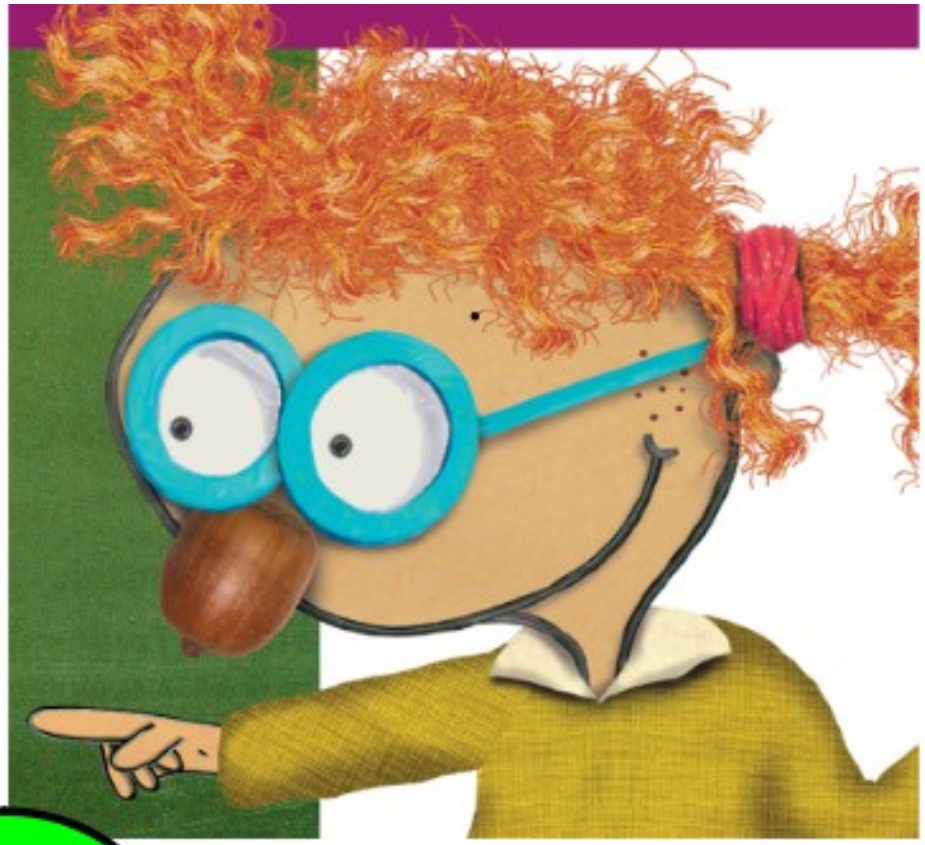

Flash maths

97 et 98

Jeux de logique (suite)

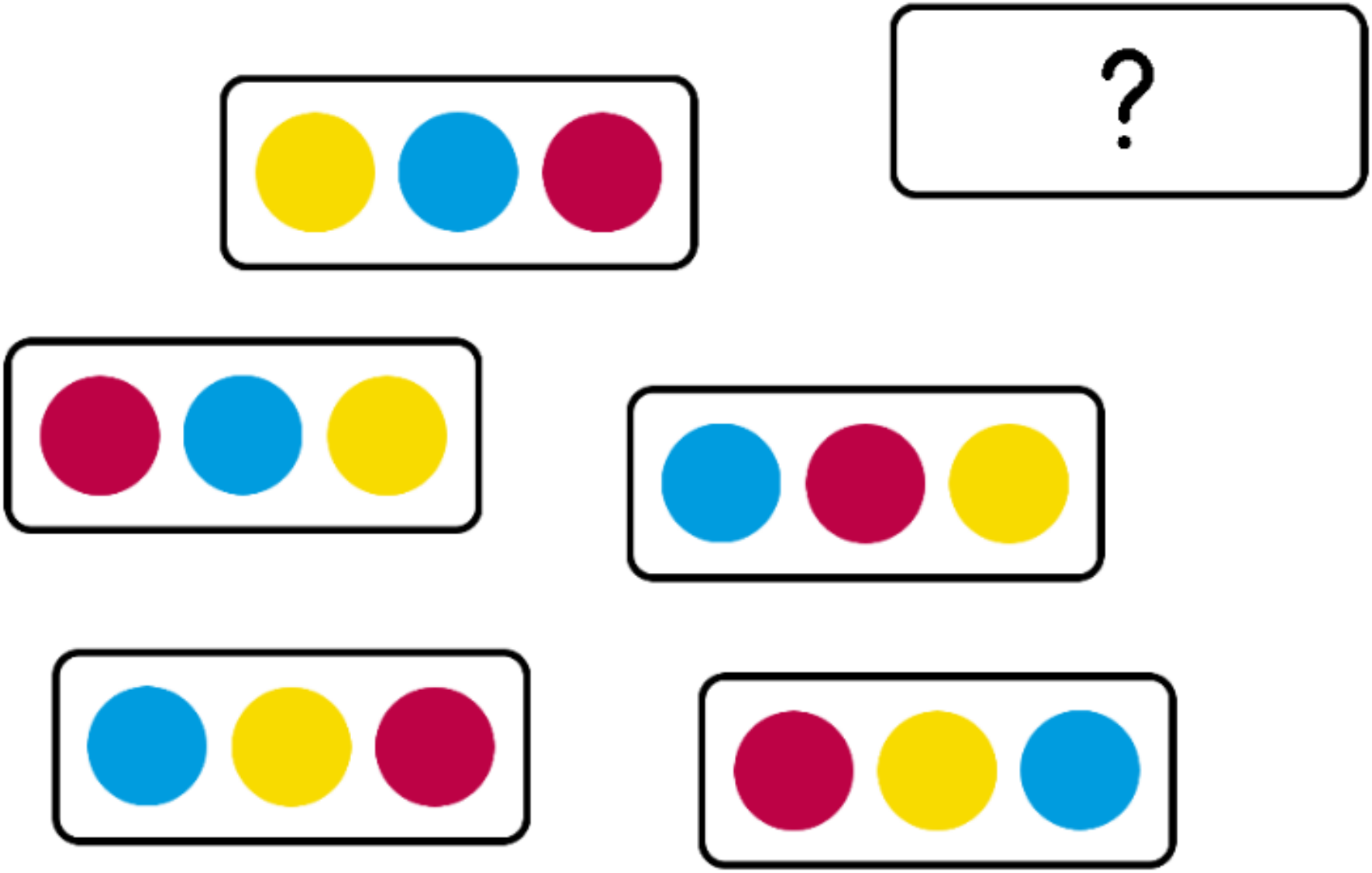

Dessine la carte qui manque.

Dessine la carte qui manque.

Correction

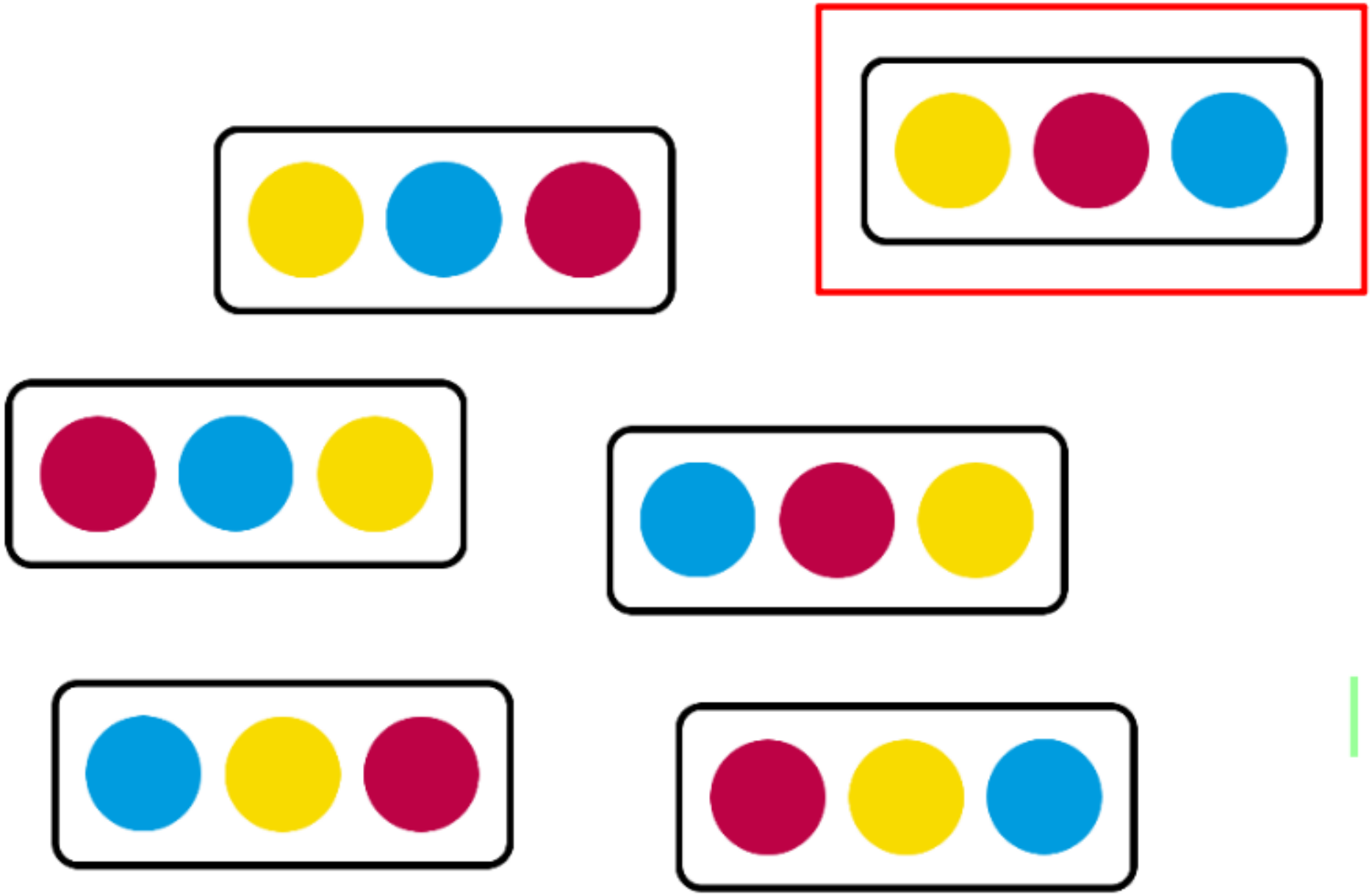

Dessine la carte qui manque.

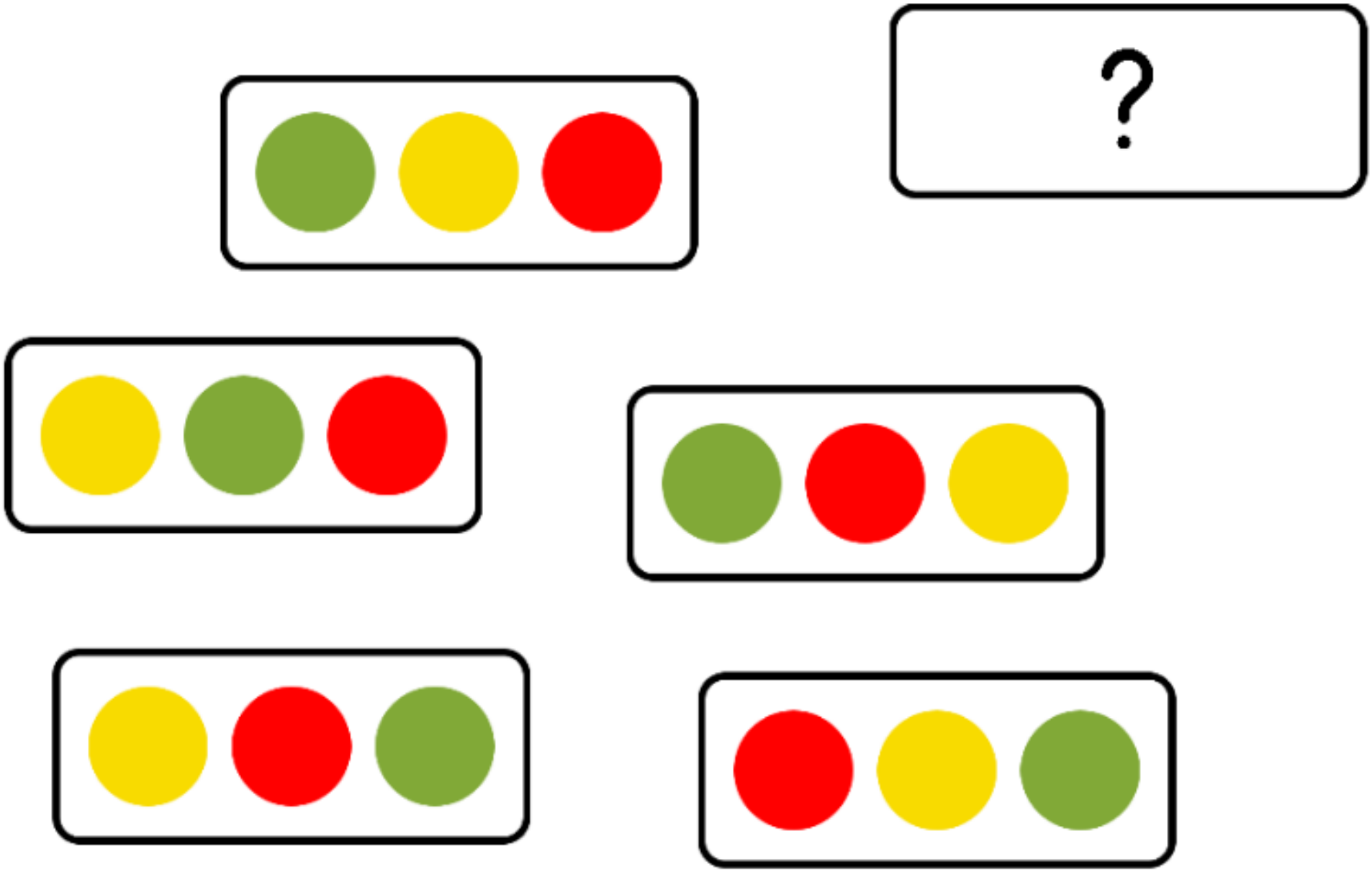

Dessine la carte qui manque.

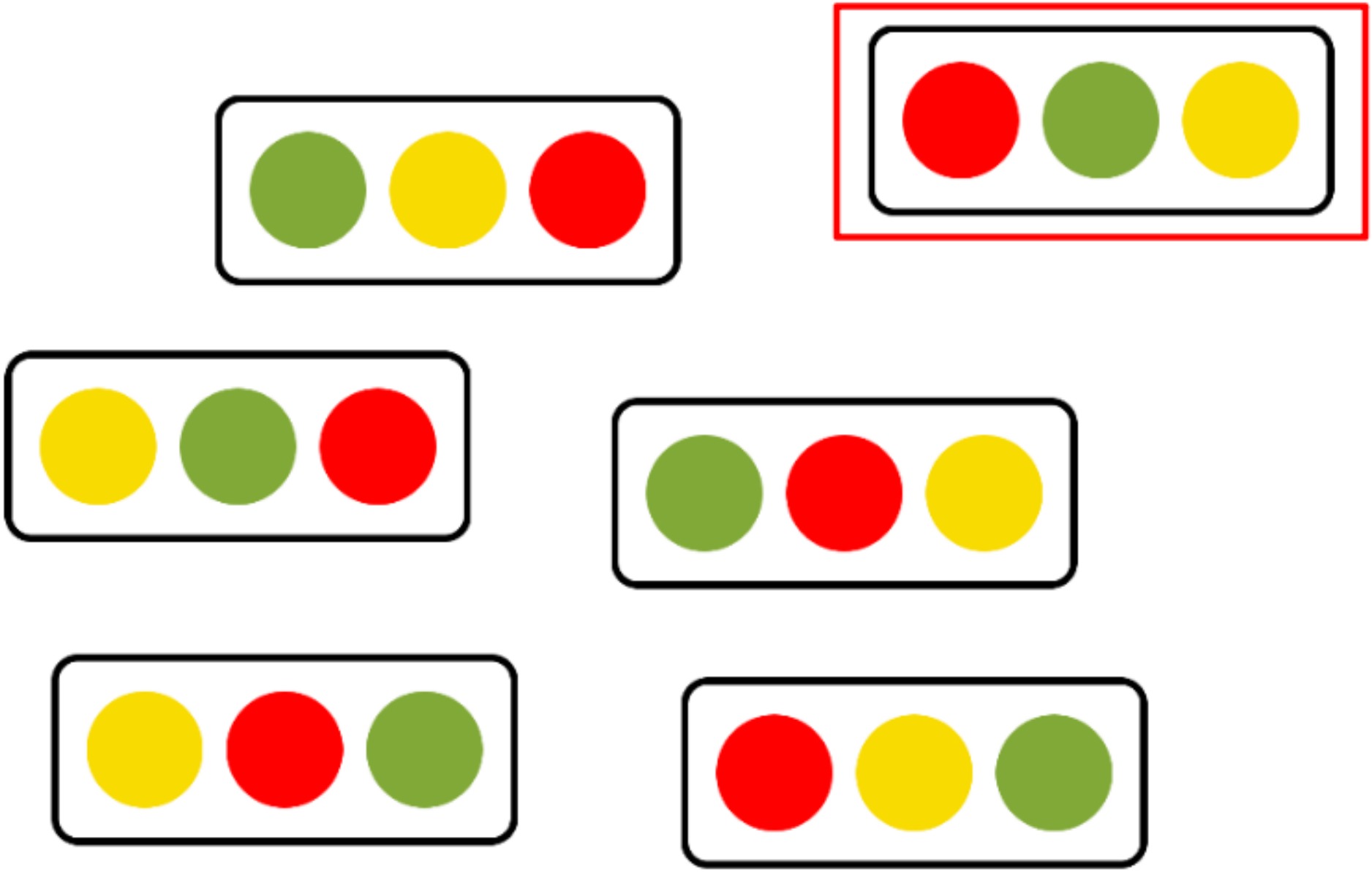

Correction

Trouve la règle et continue.

X	O	X	O	O	X	O	O	O					

Correction

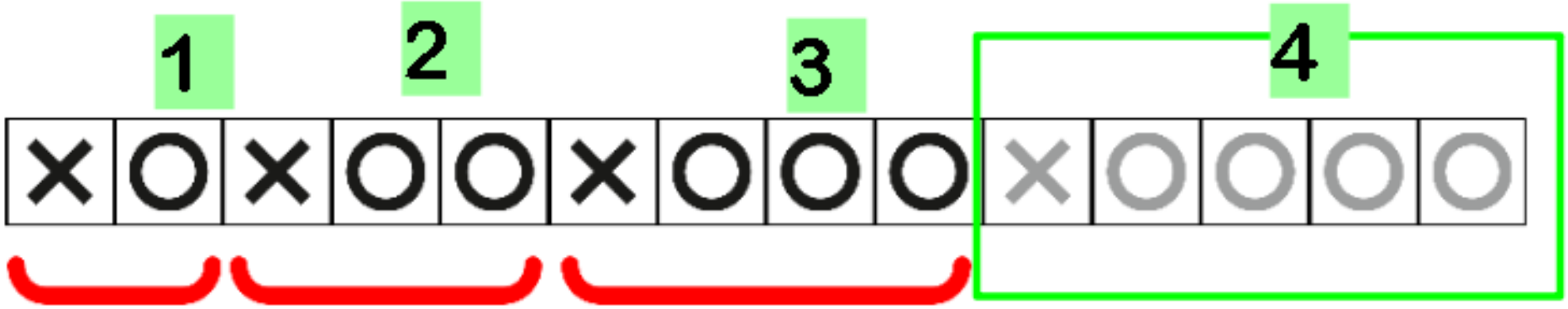

Trouve la règle et continue.

Trouve la règle et continue.

O	O	O	O	O	X	O	O	O	O	X	O	O	O	X			

Correction

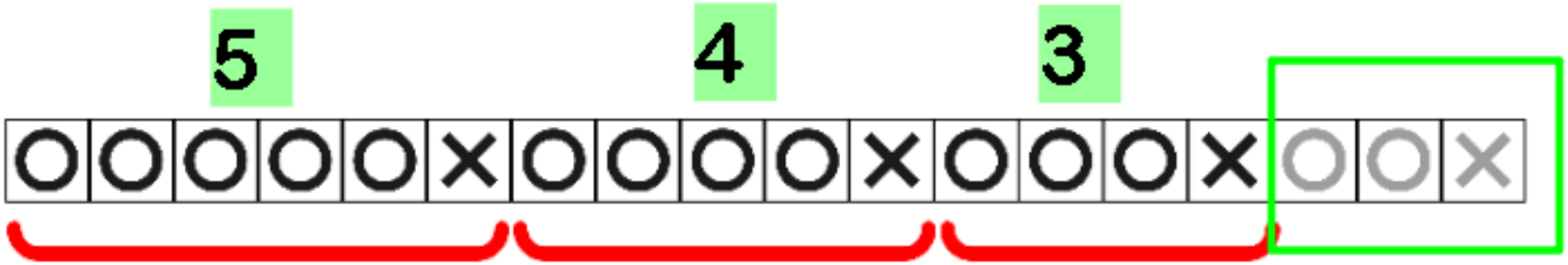

Trouve la règle et continue.

Trouve la règle et continue.

X	X	X	X	O	O	O	O	X	X	X	O	O	O				

Correction

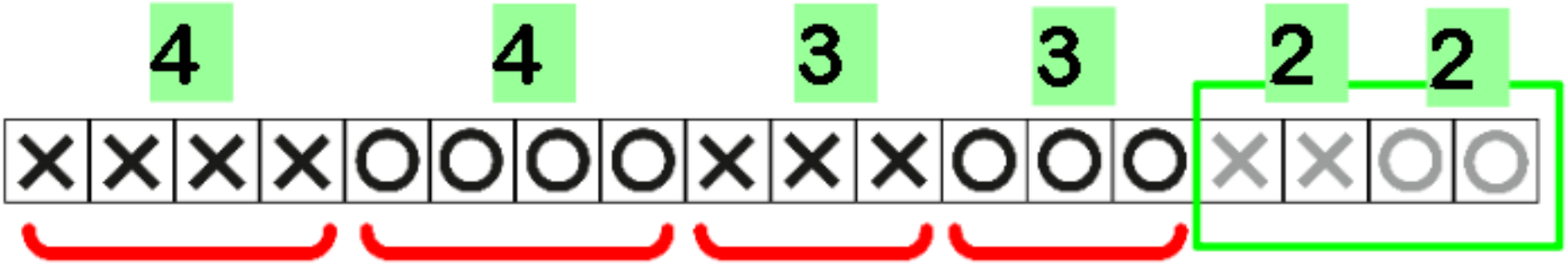

Trouve la règle et continue.