Se déplacer sur un quadrillage !

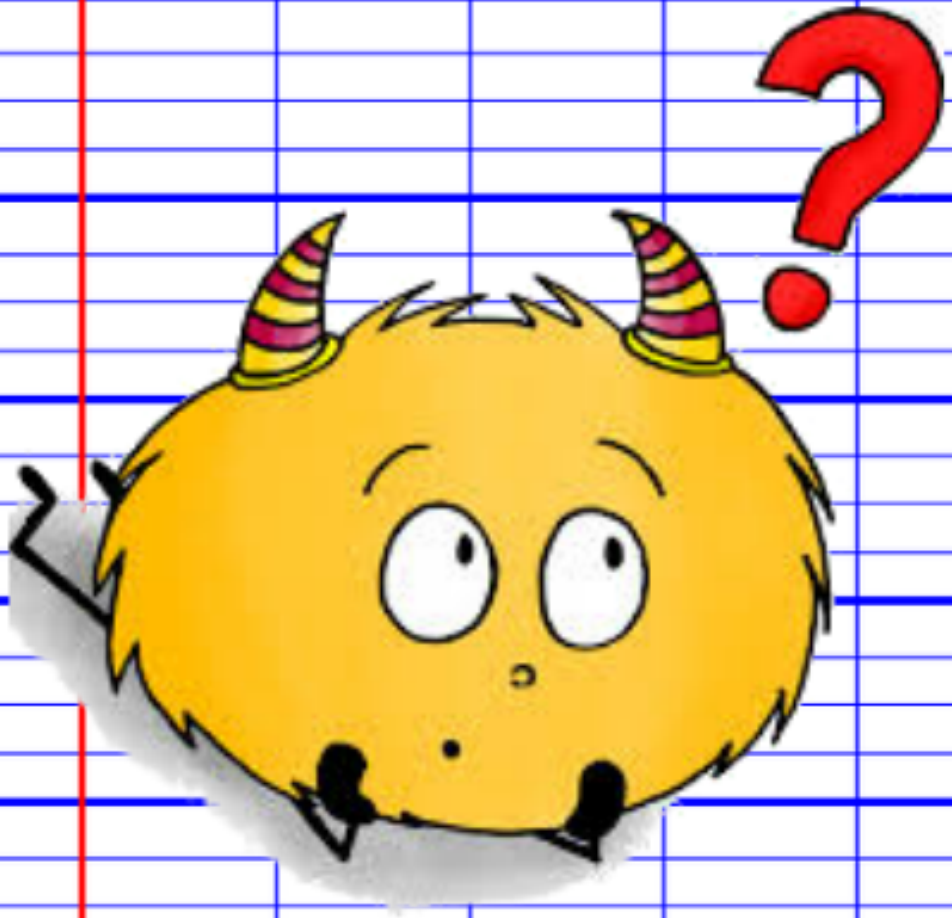

Pour résumer…

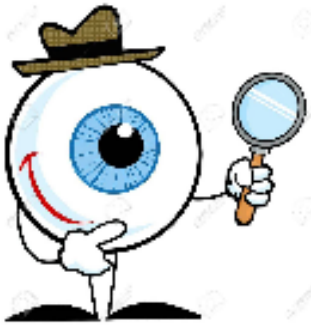

Pour tracer un chemin codé…

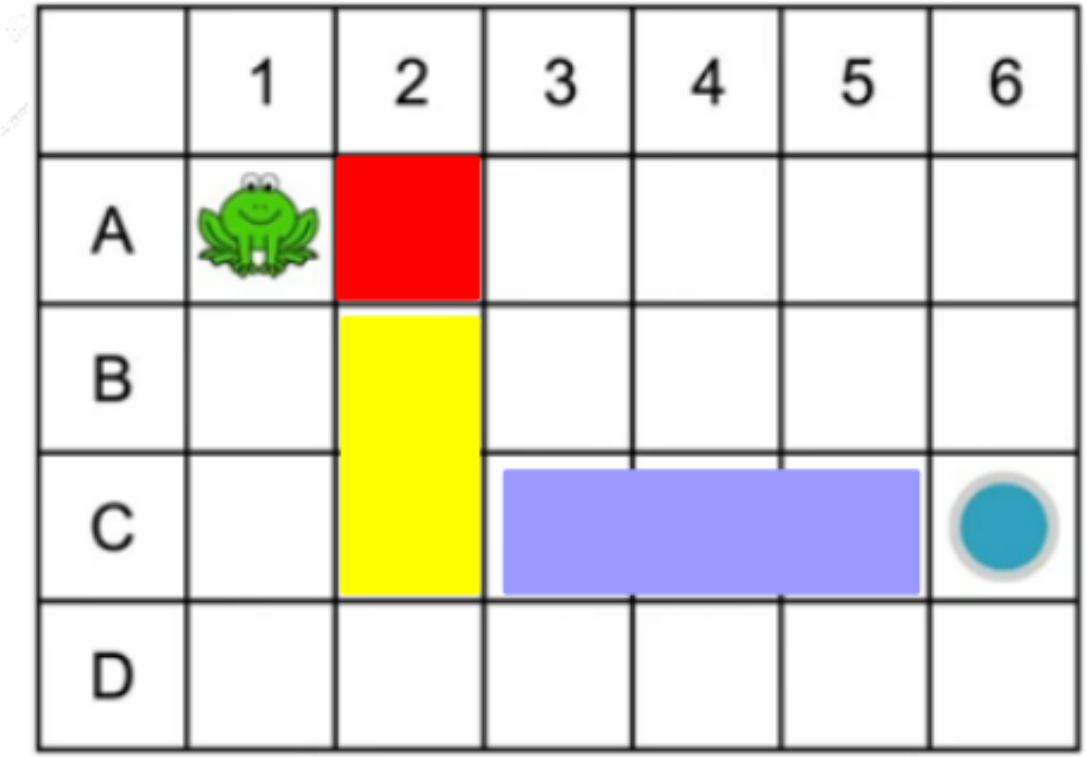

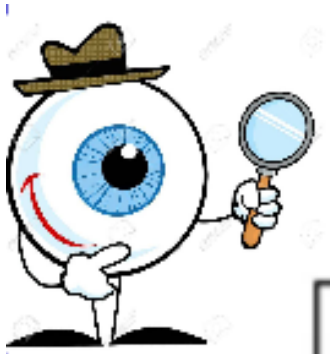

J'avance de 1 à droite

Puis de 2 vers le bas

Et de 3 vers la droite

le chemin → ↓ ↓ → → →

Je peux aussi écrire :

1 ⇨ 2 ⇩ 3 ⇨

Pour coder un chemin...

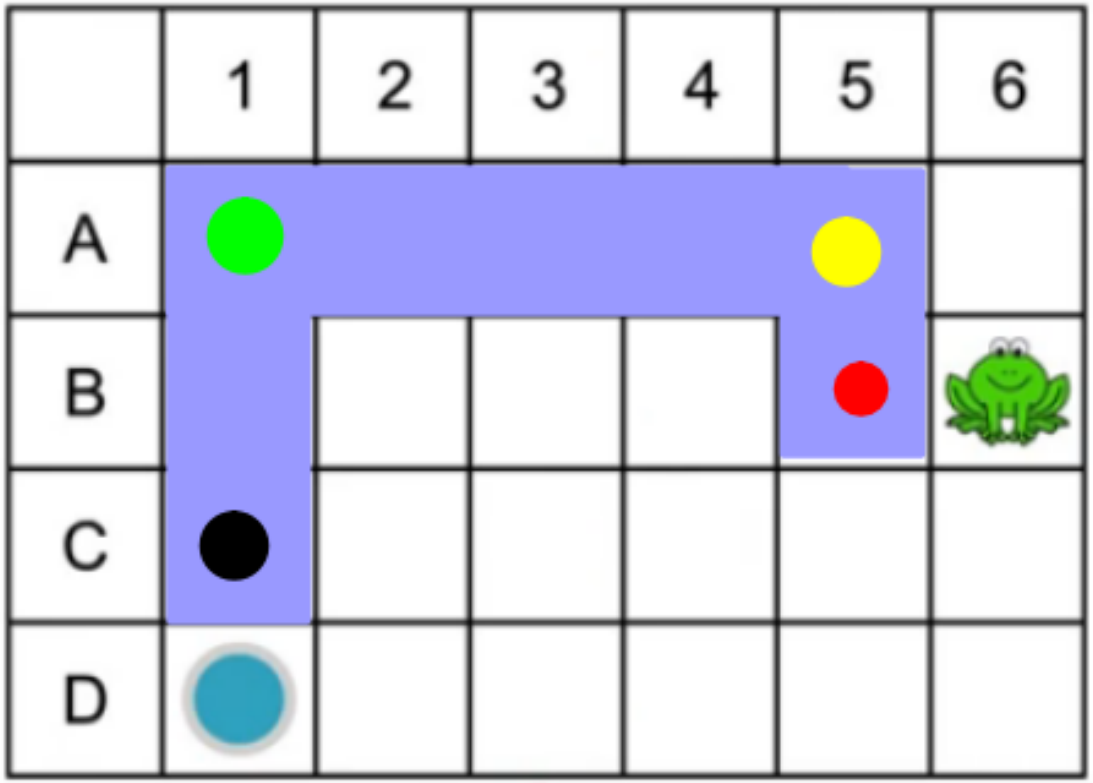

J'avance de 1 à gauche

Puis de 1 en haut

Et de 4 vers la gauche

De 2 vers le bas

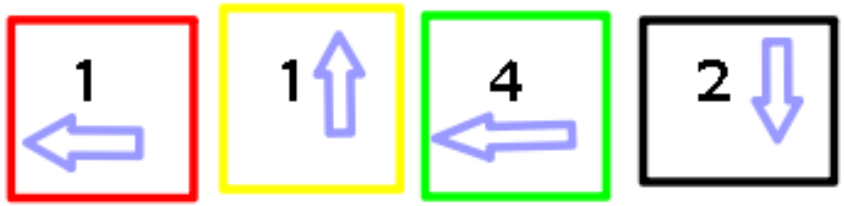

J'écris donc