Numération et calcul à partir de la monnaie

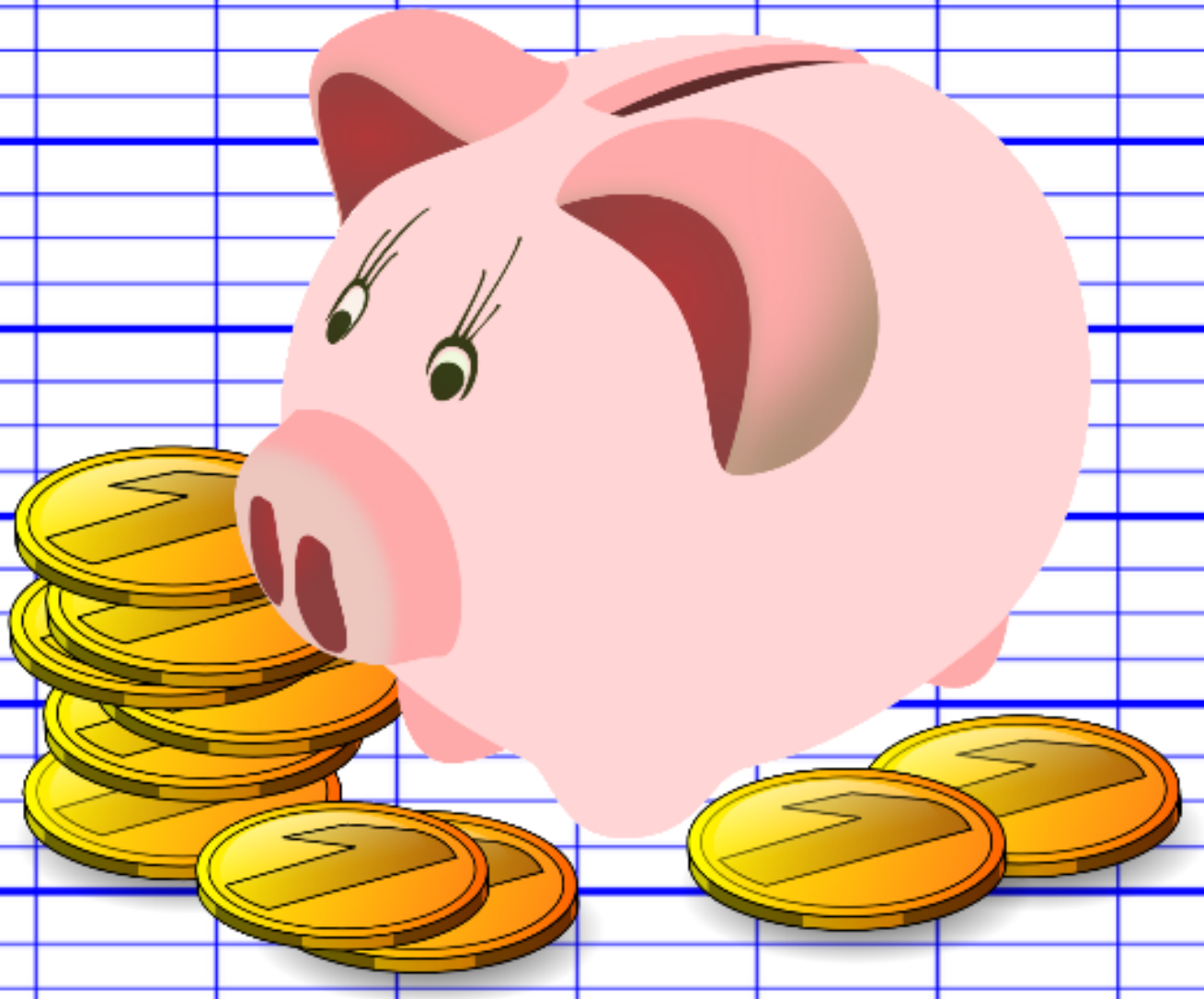

Cette semaine, tes exercices de maths vont être réalisés avec la monnaie.... Petit rappel !

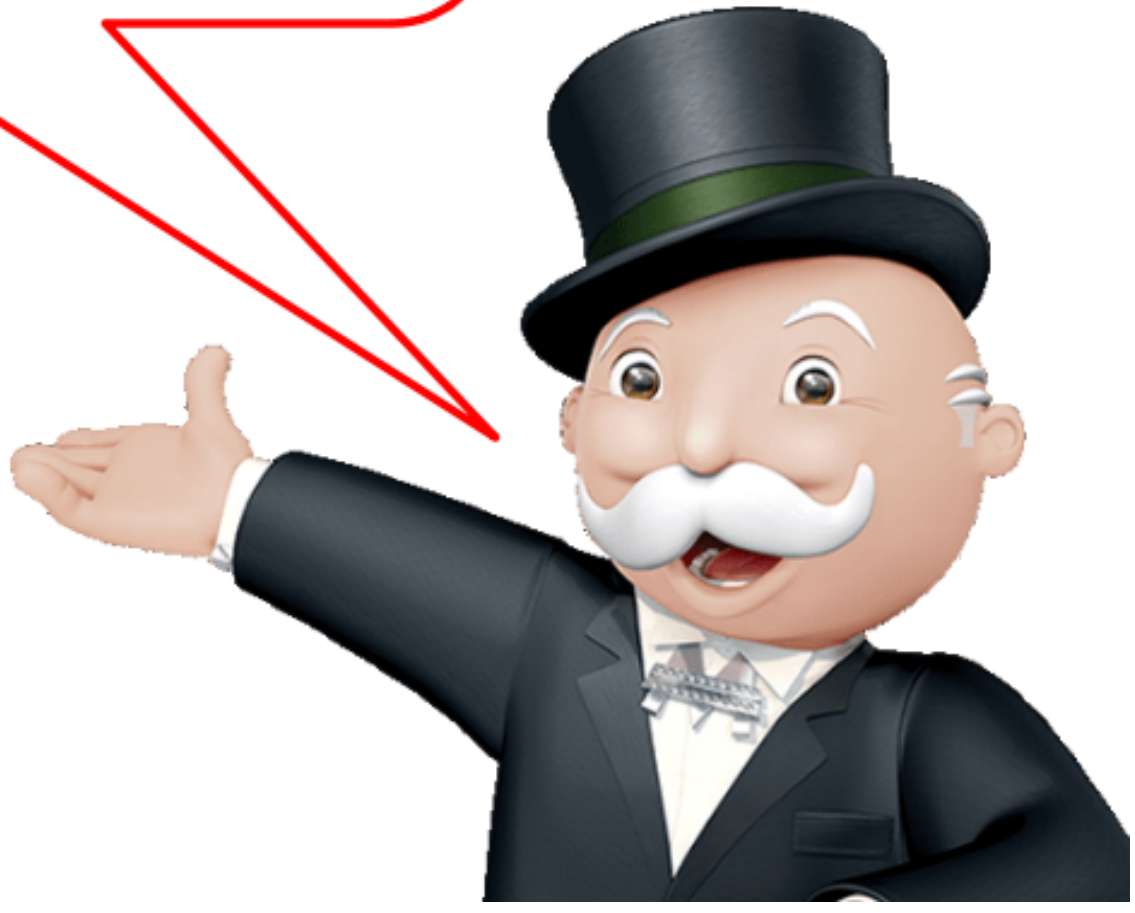

Ce qui existe…

Des dizaines…

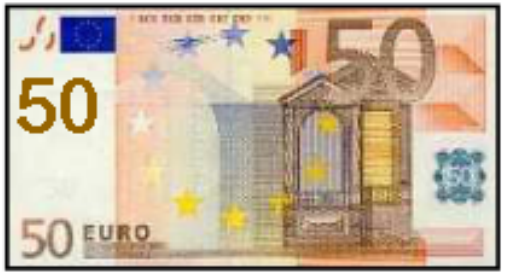

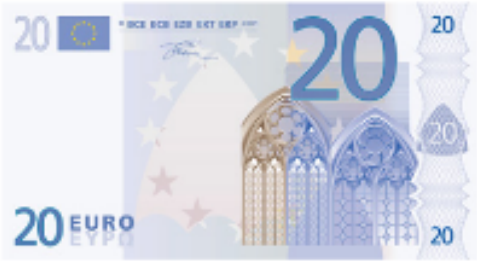

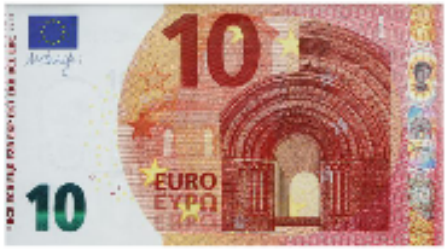

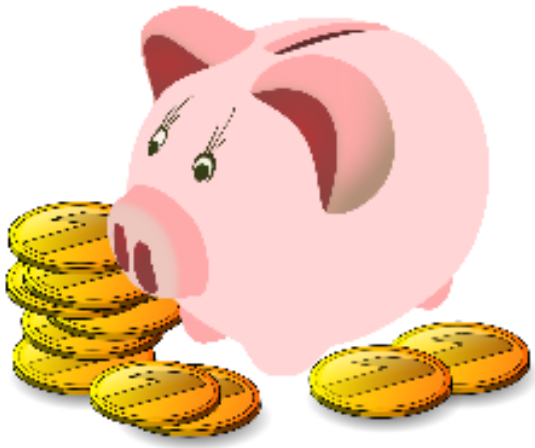

Des unités…

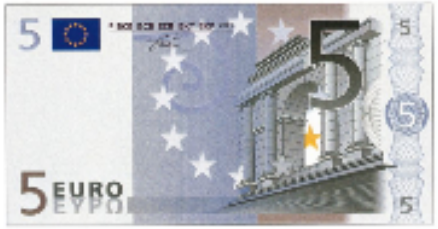

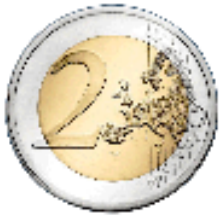

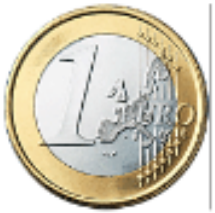

Bien sûr, avec les unités, je peux former une dizaine.

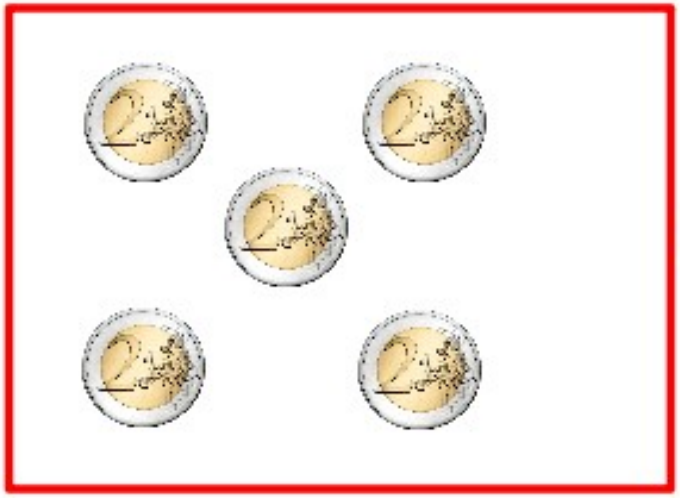

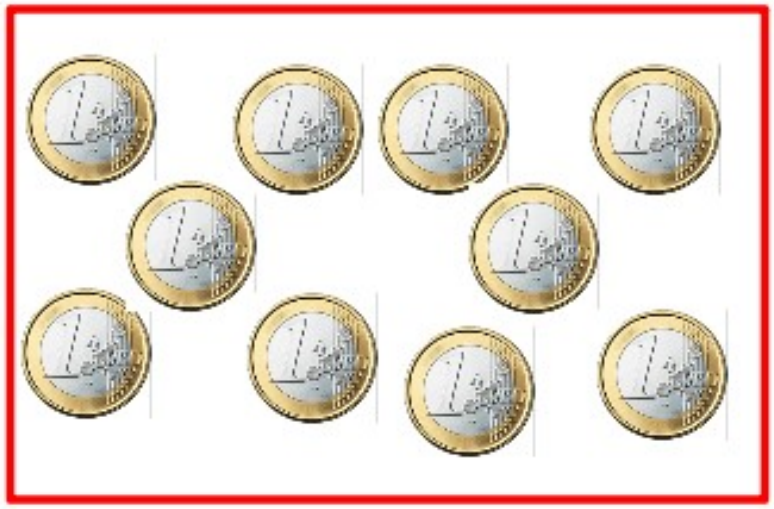

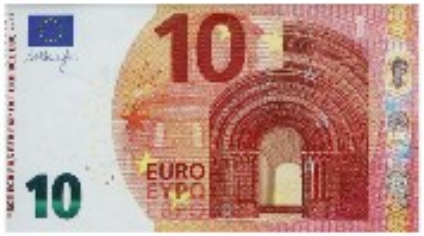

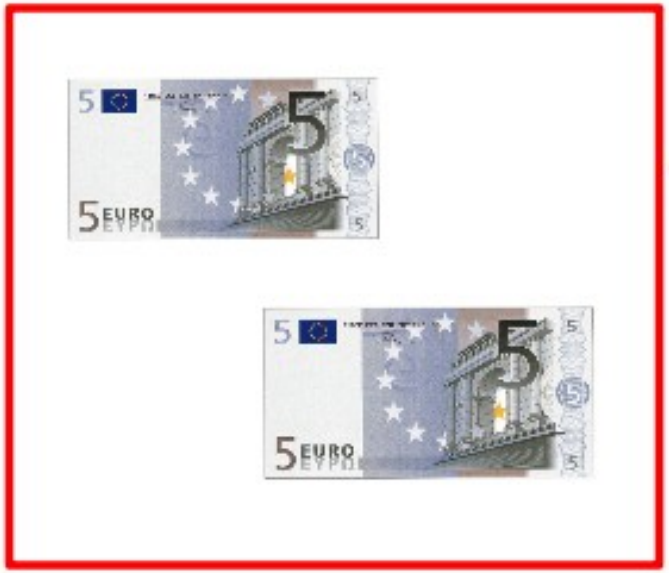

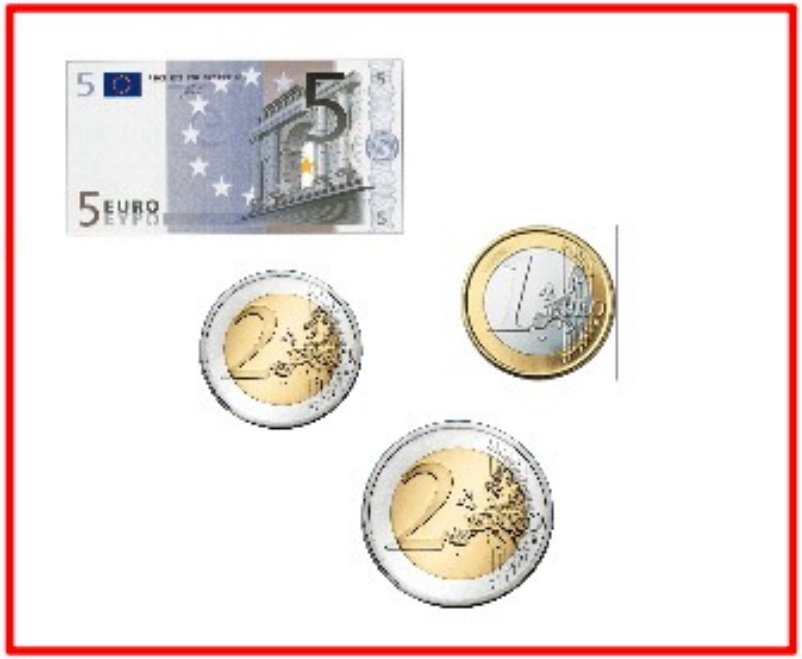

Tout cela, tu le sais déjà...

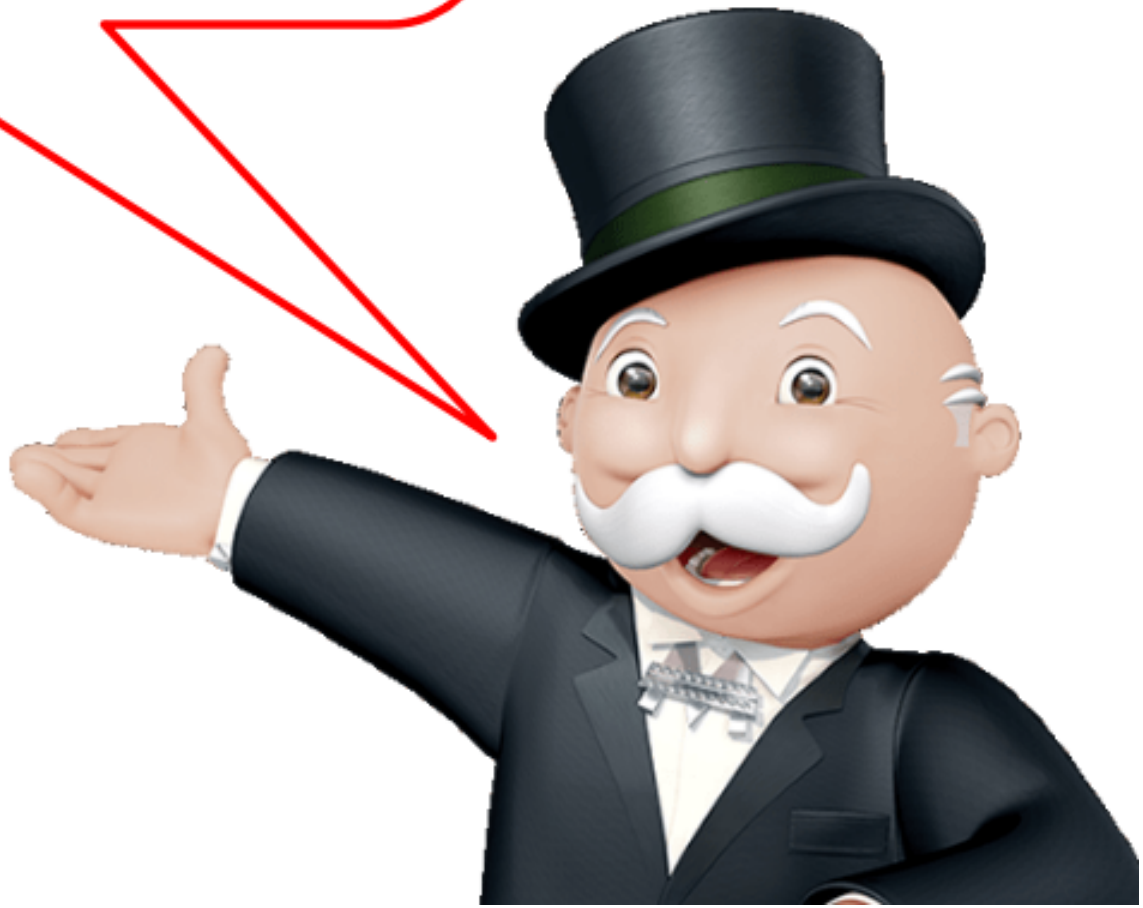

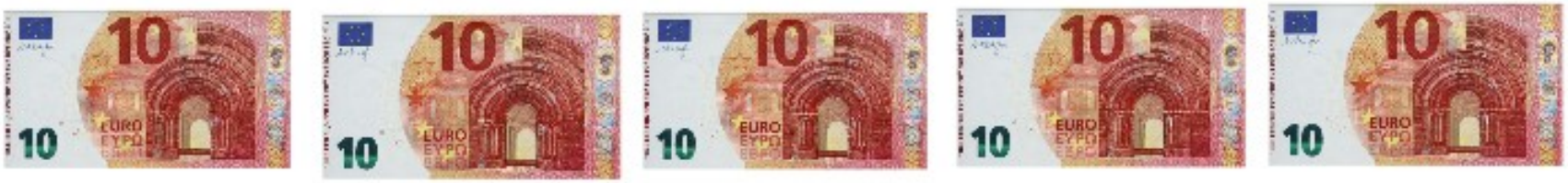

Aujourd'hui, pour réussir le quiz, tu vas devoir compter avec l'argent....

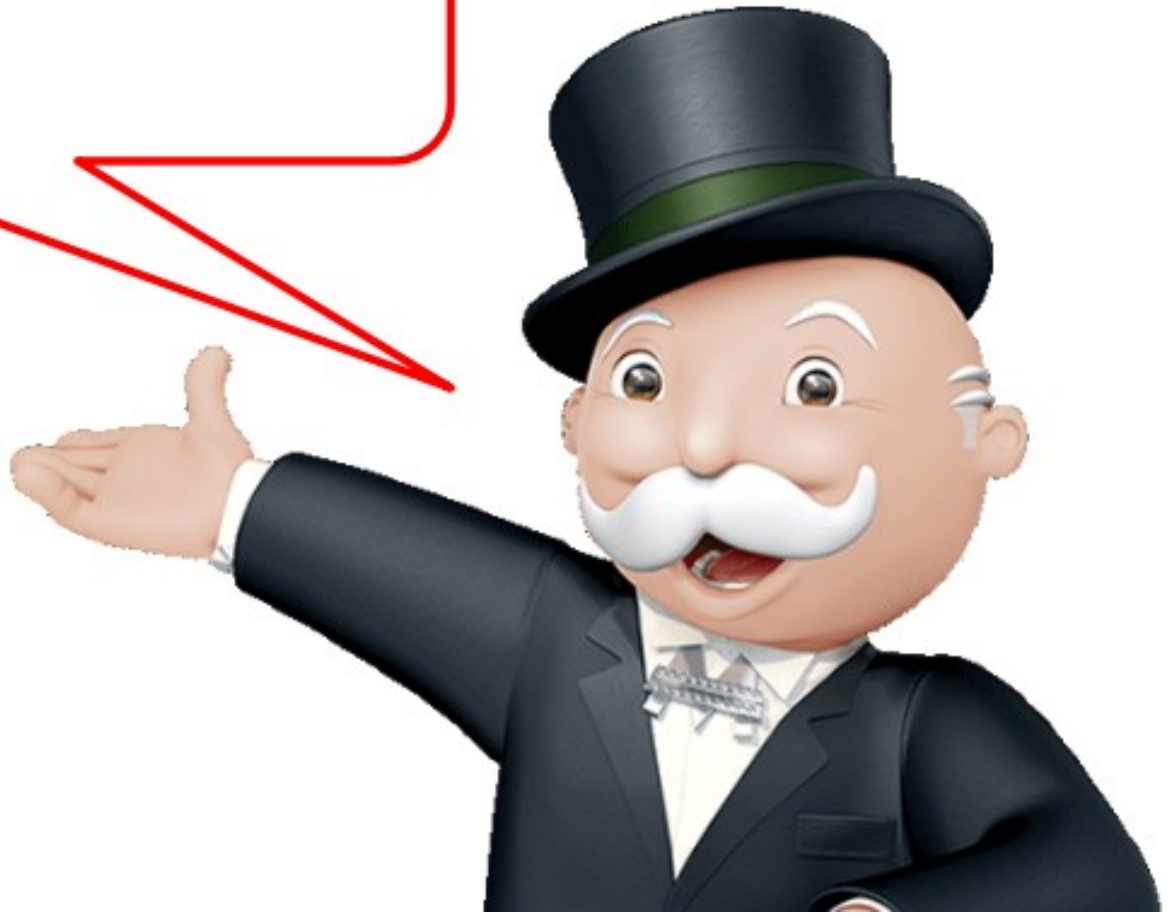

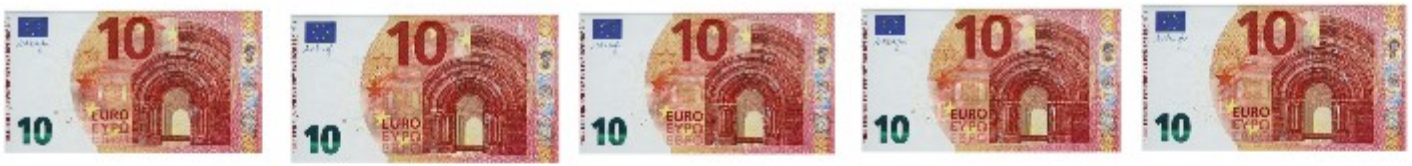

Combien y a-t-il d'argent ?

10… 20… 30… 40… 50…

Facile ! On compte de 10 en 10 !

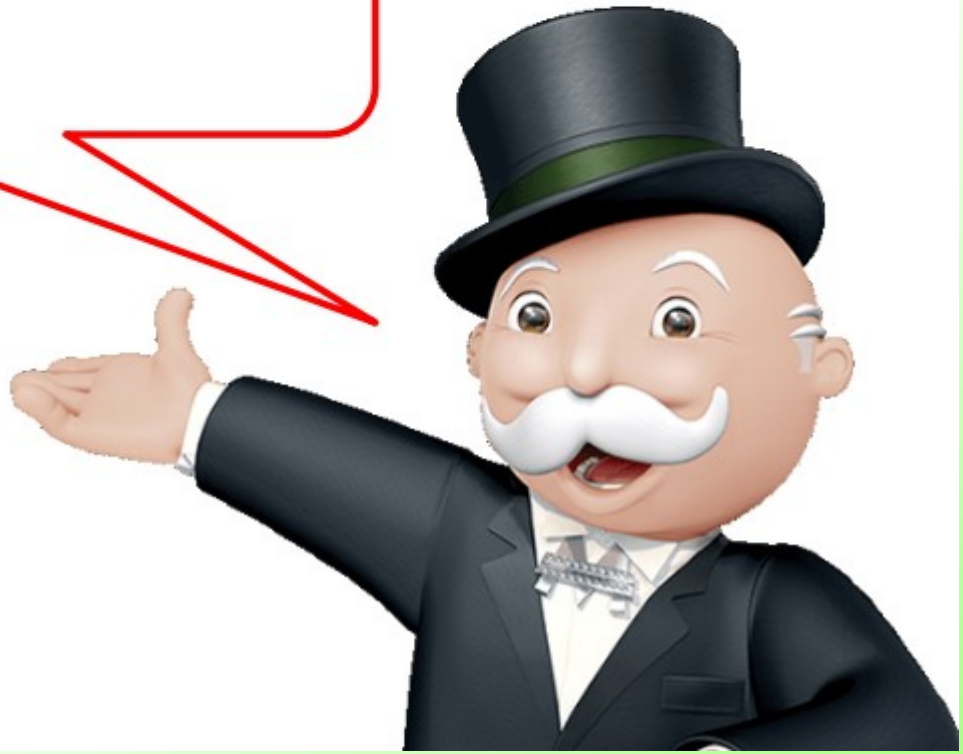

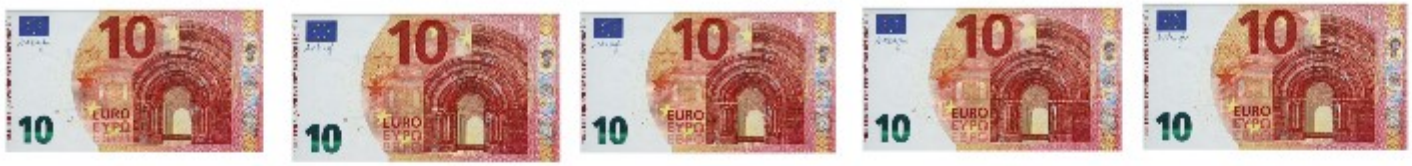

ou on dit qu'il y a 5 dizaines donc 50 € !

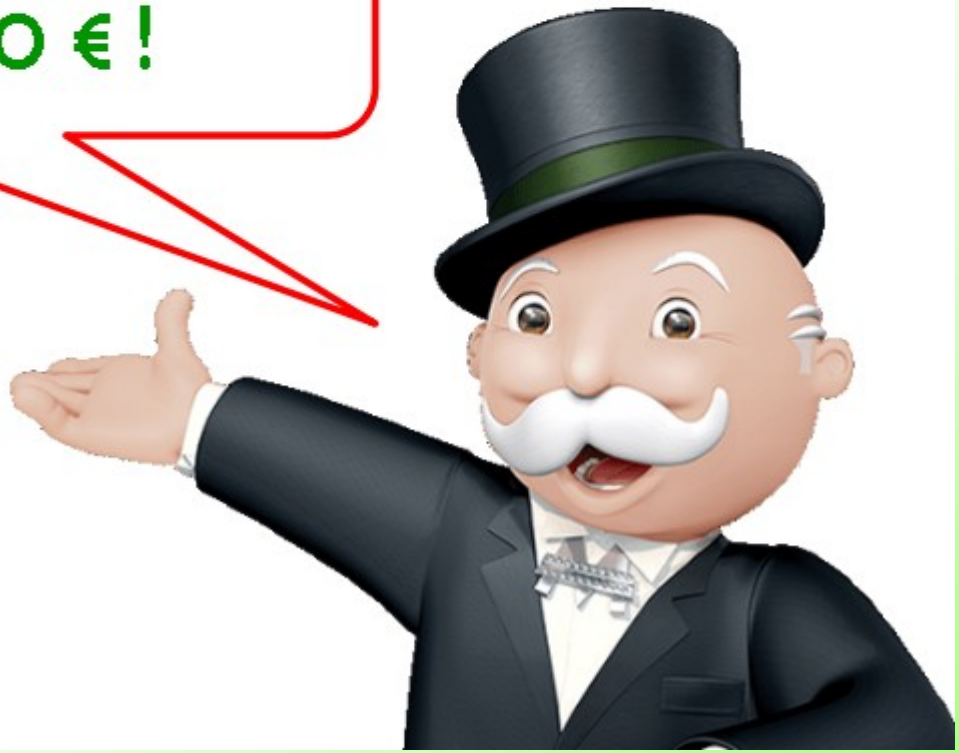

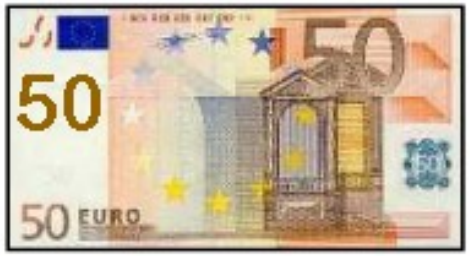

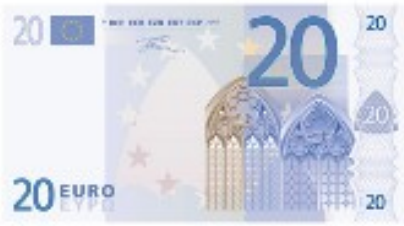

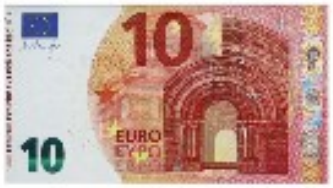

Combien y a-t-il d'argent ?

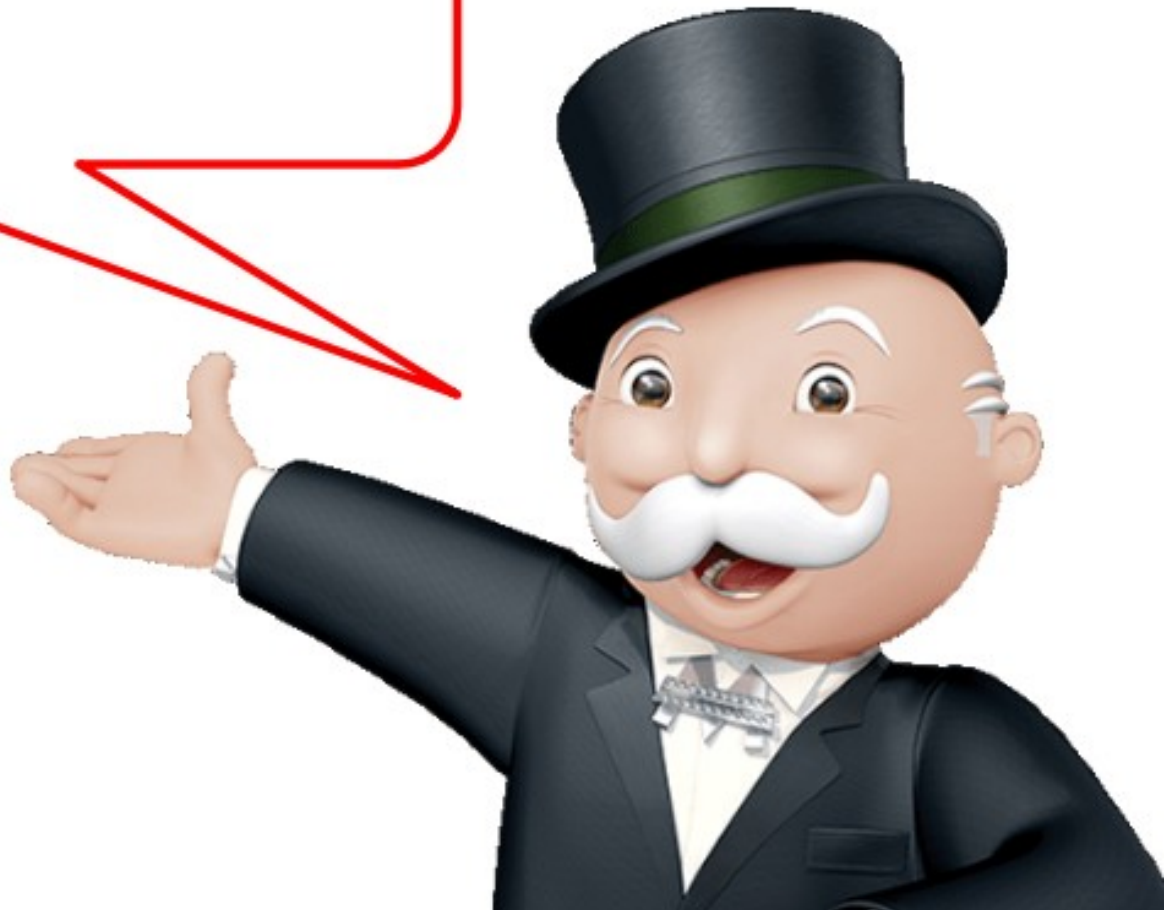

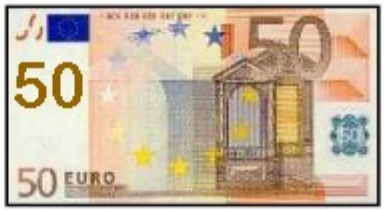

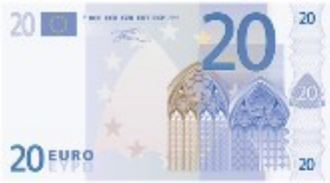

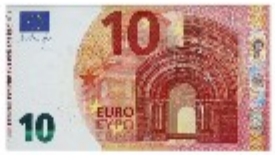

5 dizaines + 2 dizaines + 1 dizaine = 8 dizaines donc 80 €

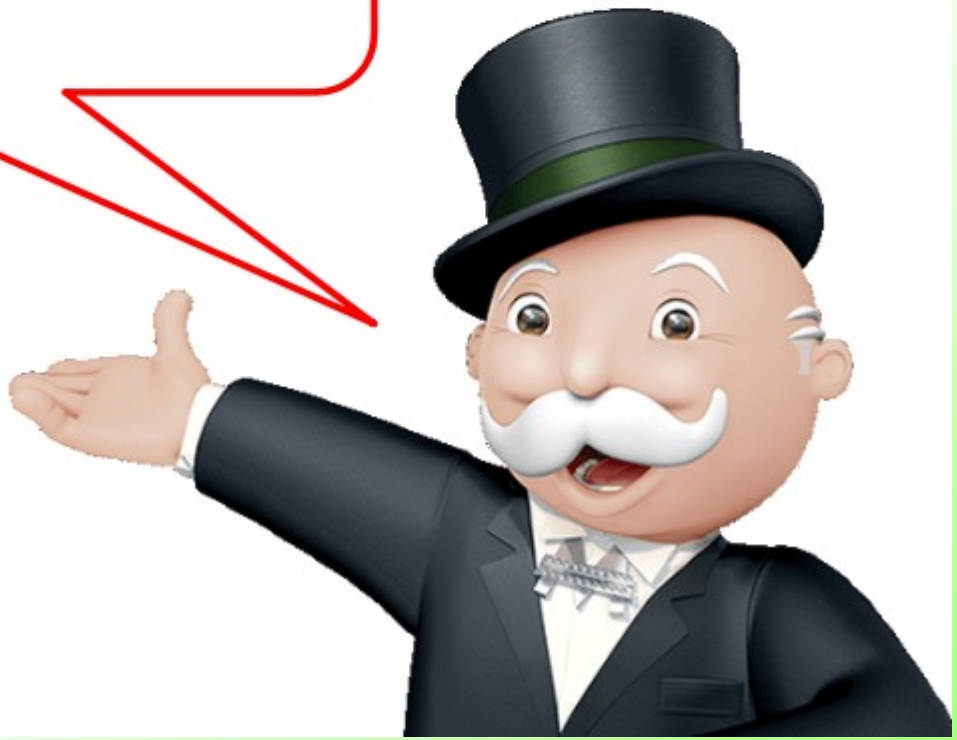

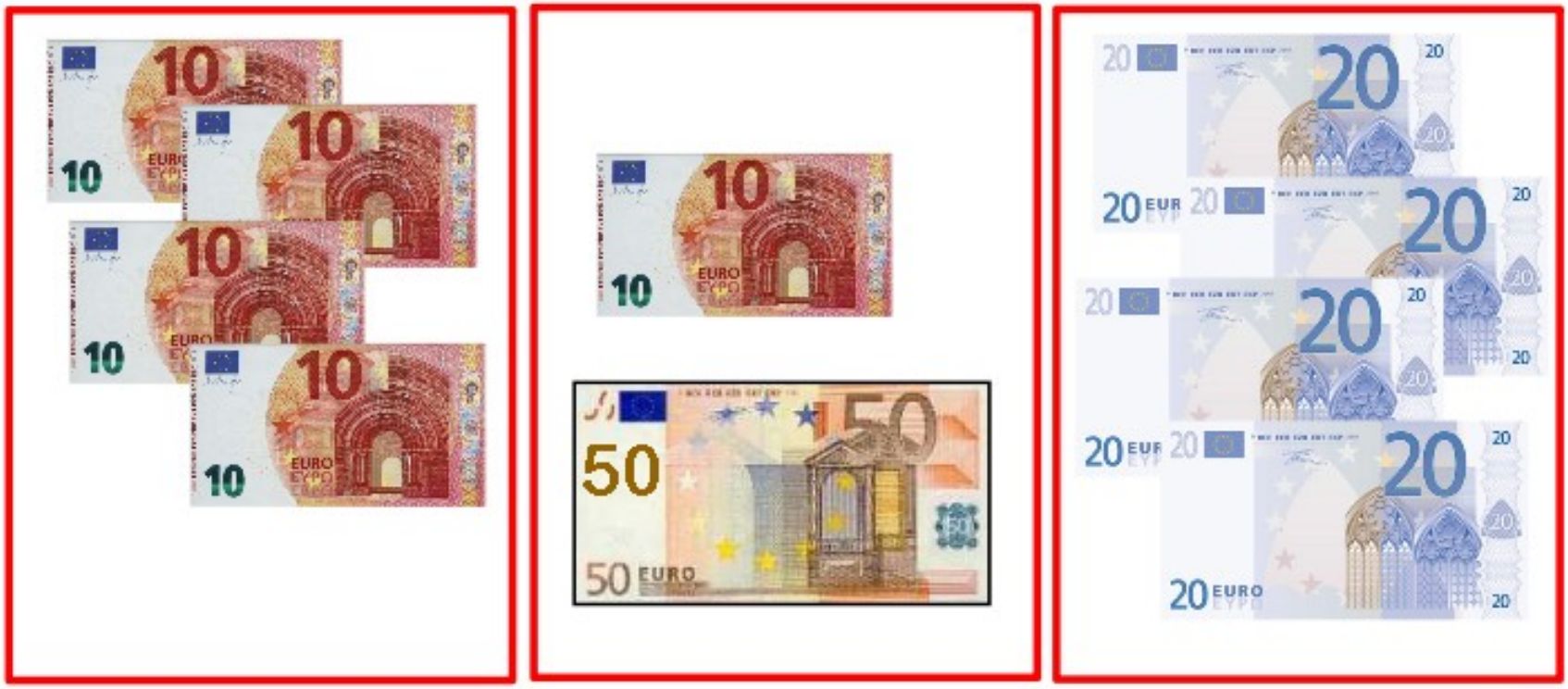

Entraîne-toi !

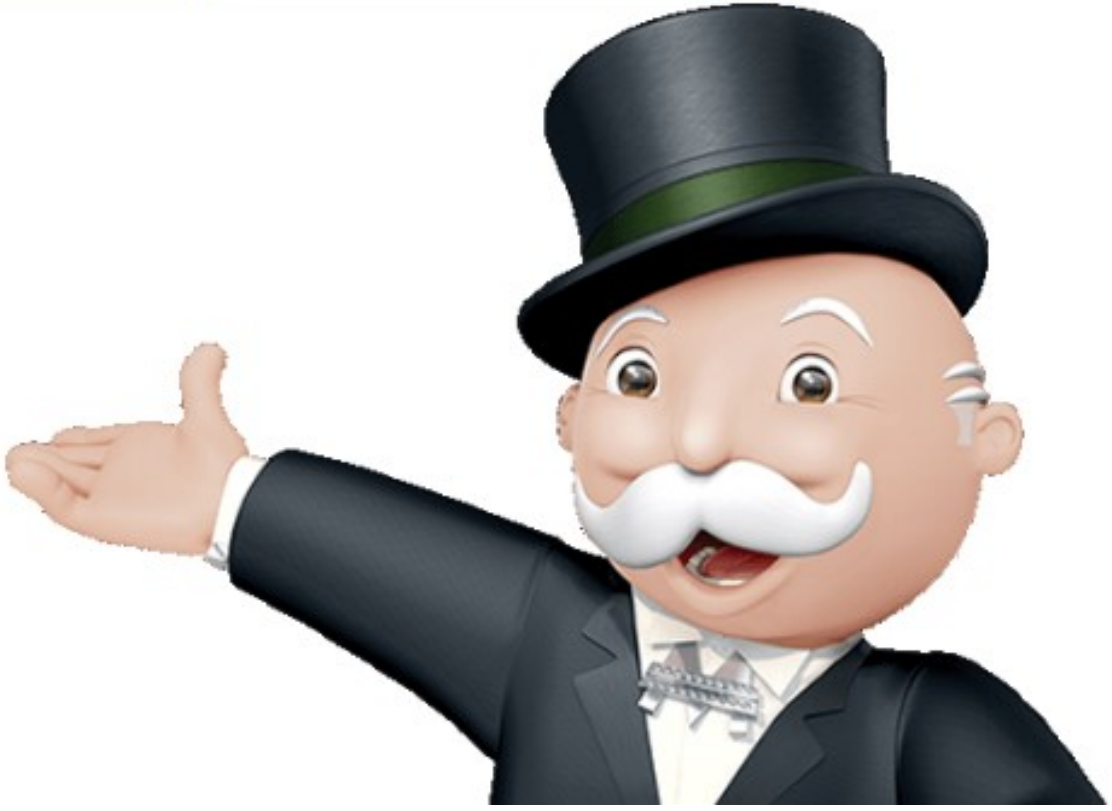

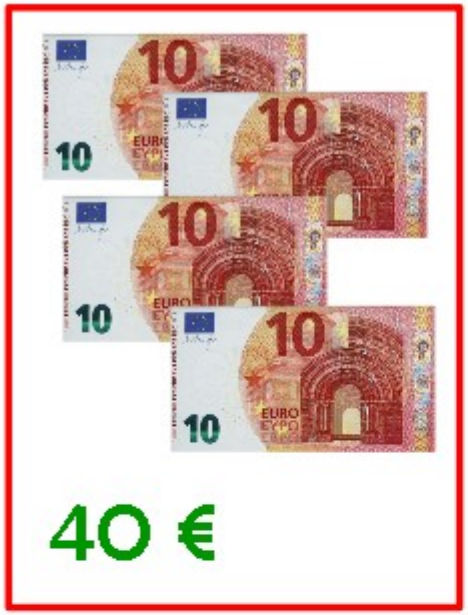

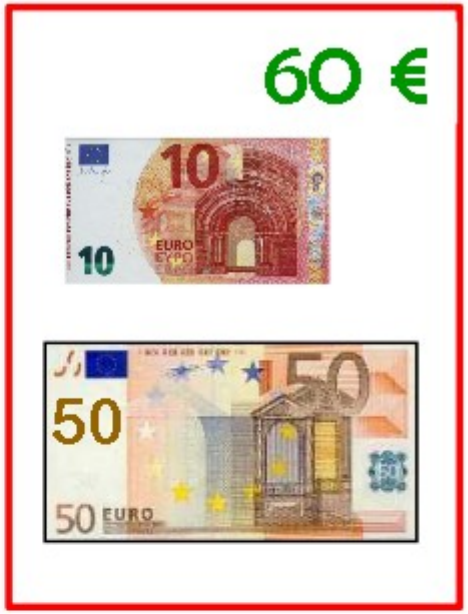

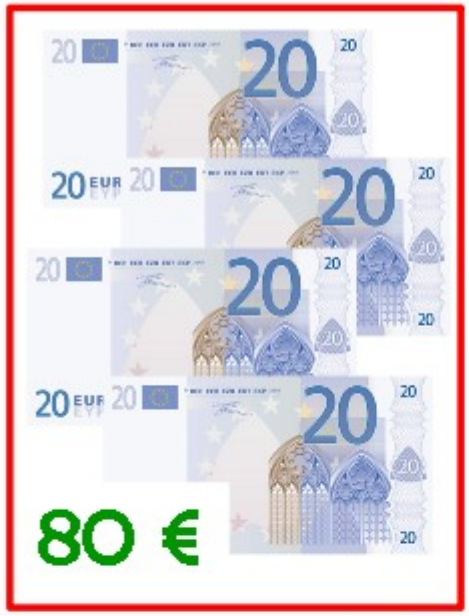

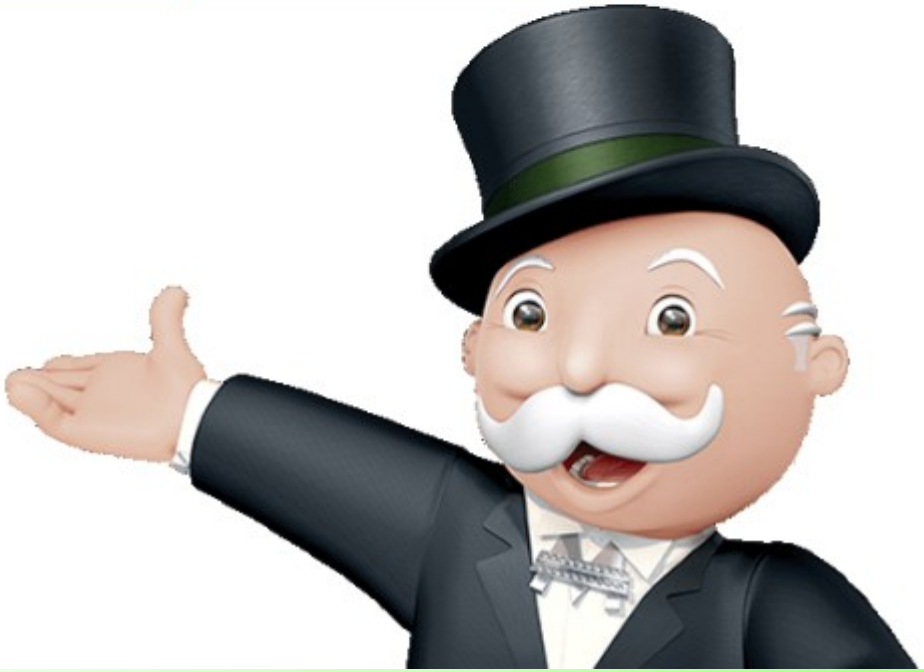

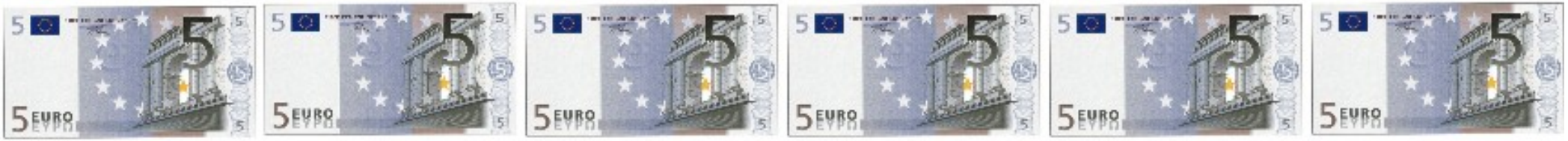

Tu as trouvé ?

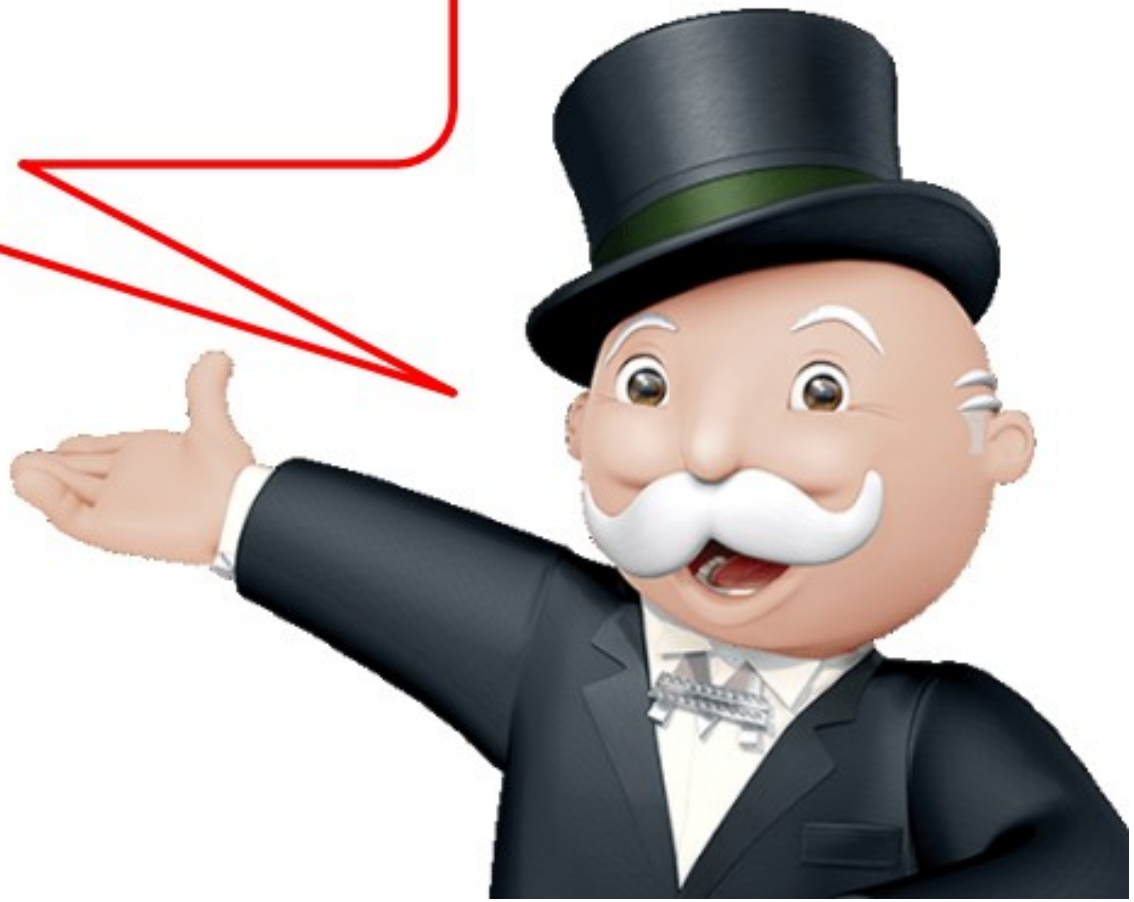

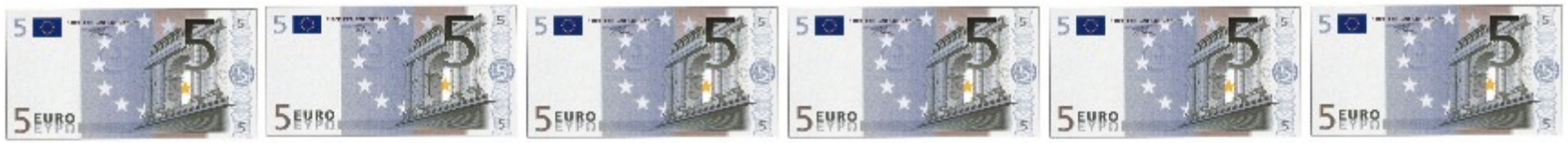

On complique... Combien y a-t-il d'argent ?

5...

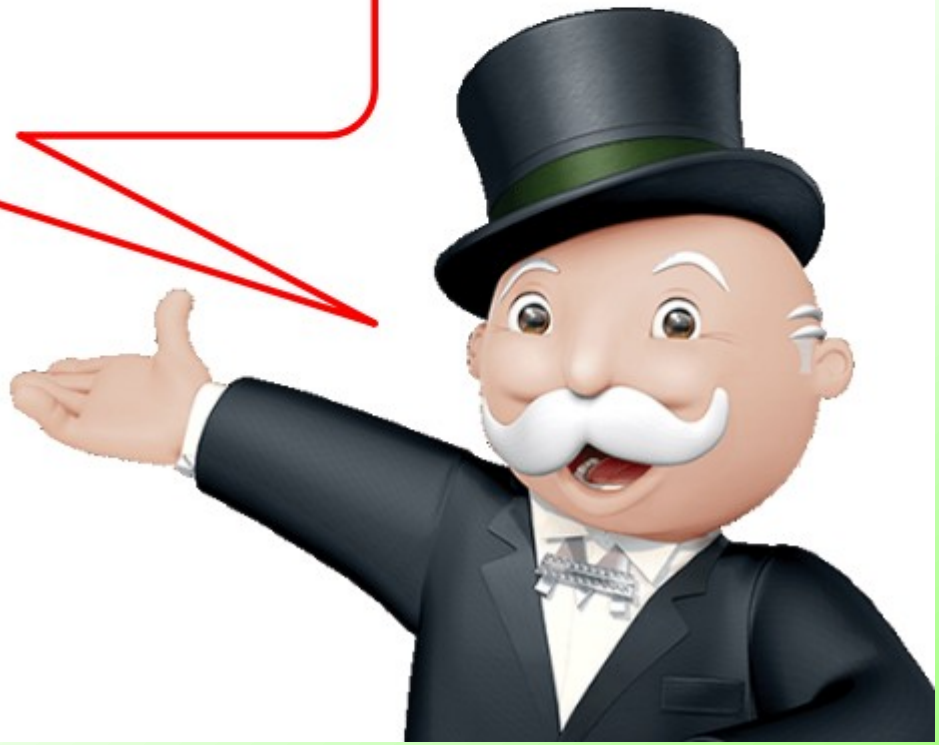

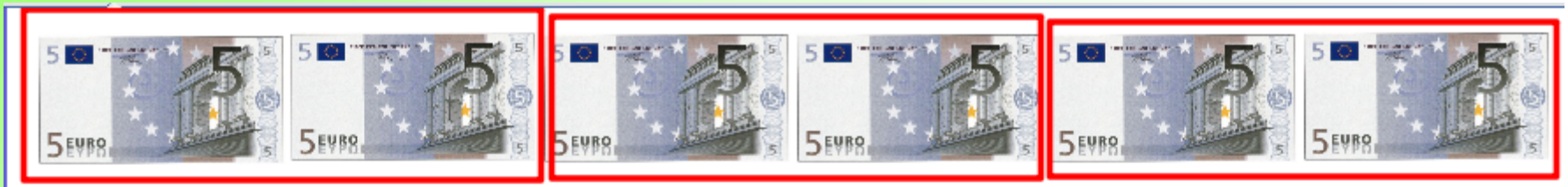

10... 15... 20... 25... 30...

Soit on compte de 5 en 5...

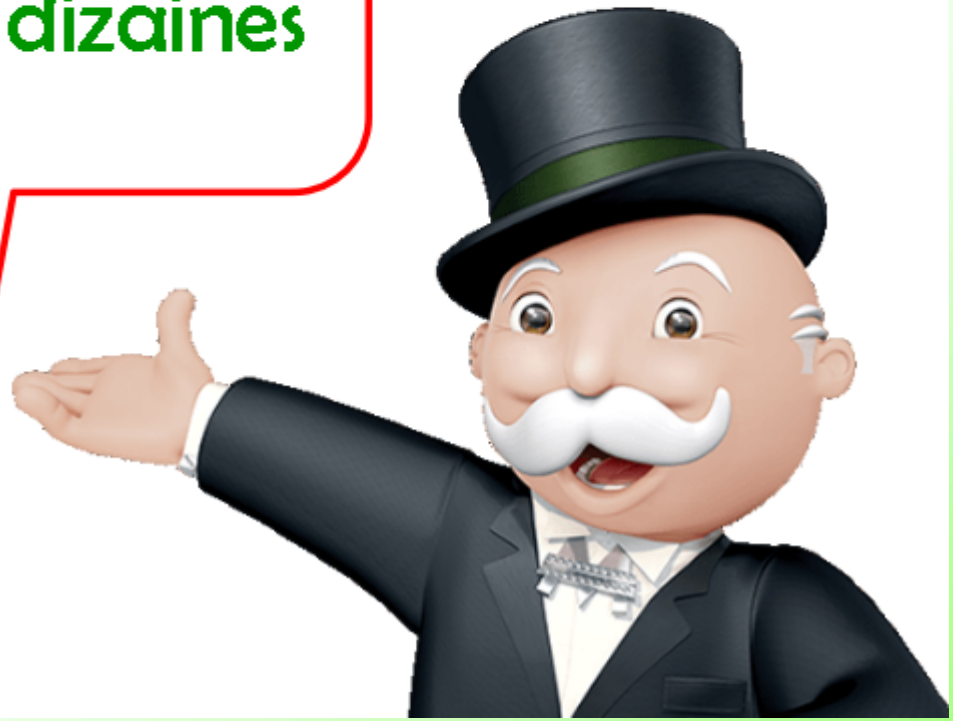

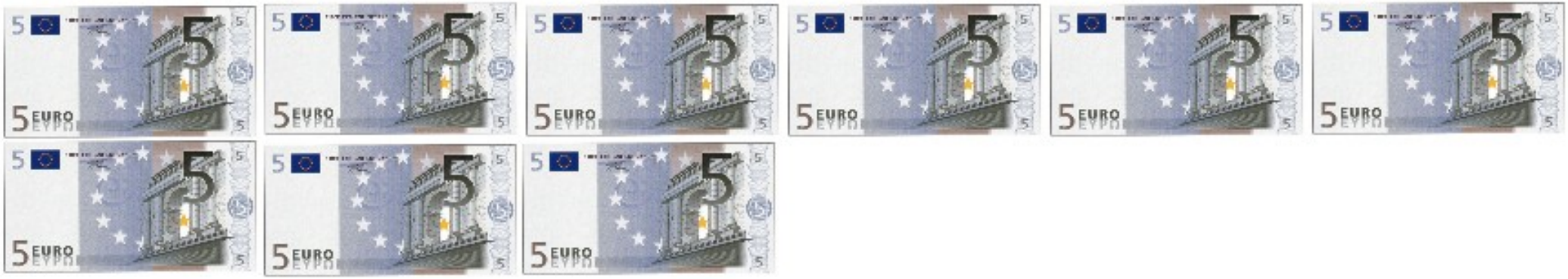

1 dizaine... 2 dizaines... 3 dizaines...

Soit on fabrique des dizaines... 2 billets forment 1 dizaine : j'ai donc 3 dizaines = 30 €

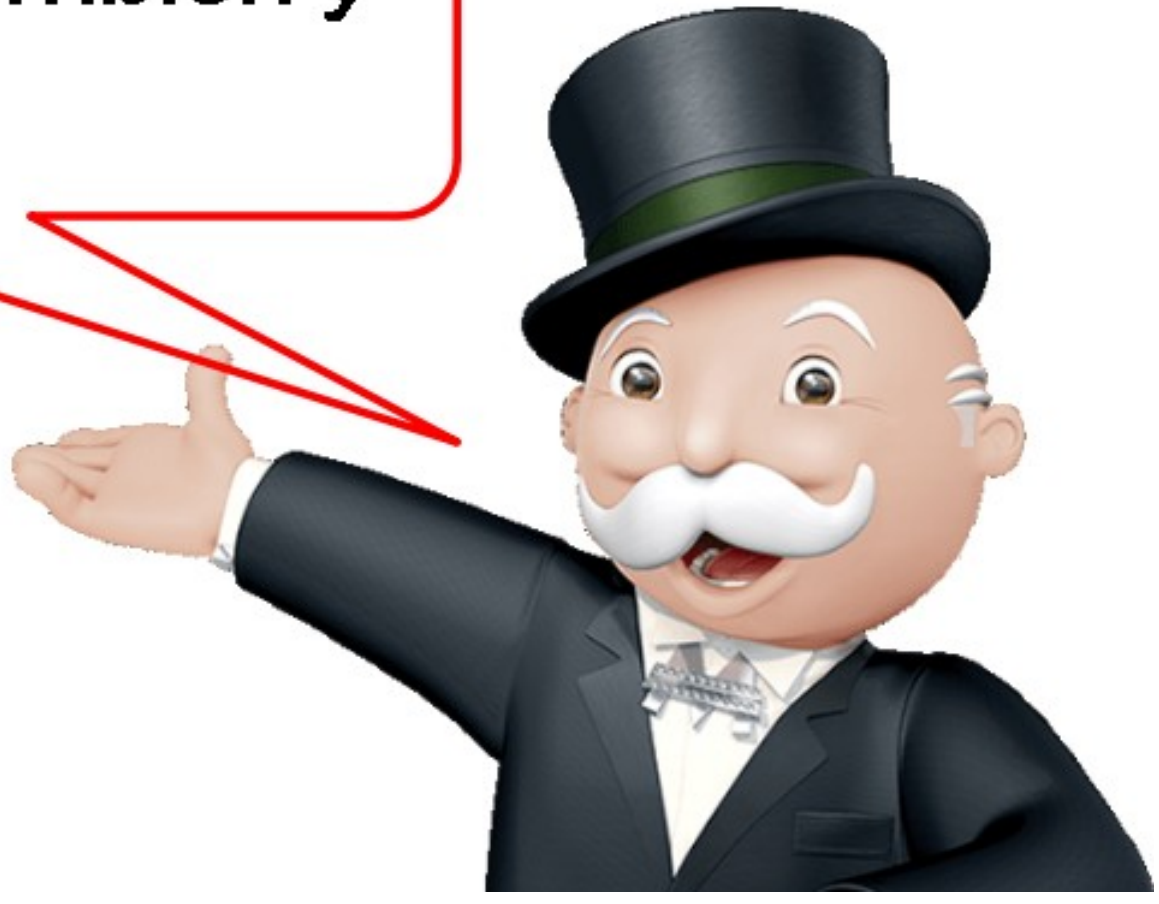

Autre exemple... Combien y a-t-il d'argent ?

5...

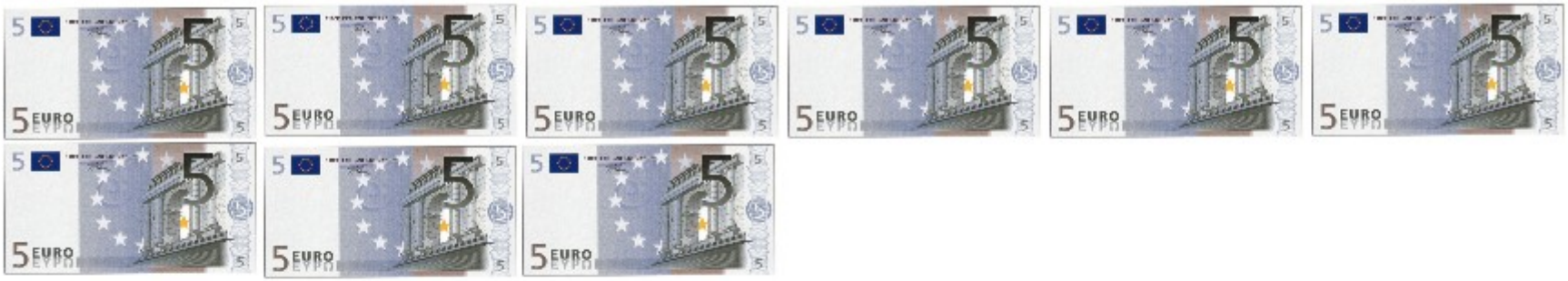

10... 15... 20... 25... 30...

35... 40... 45...

Je compte de 5 en 5...

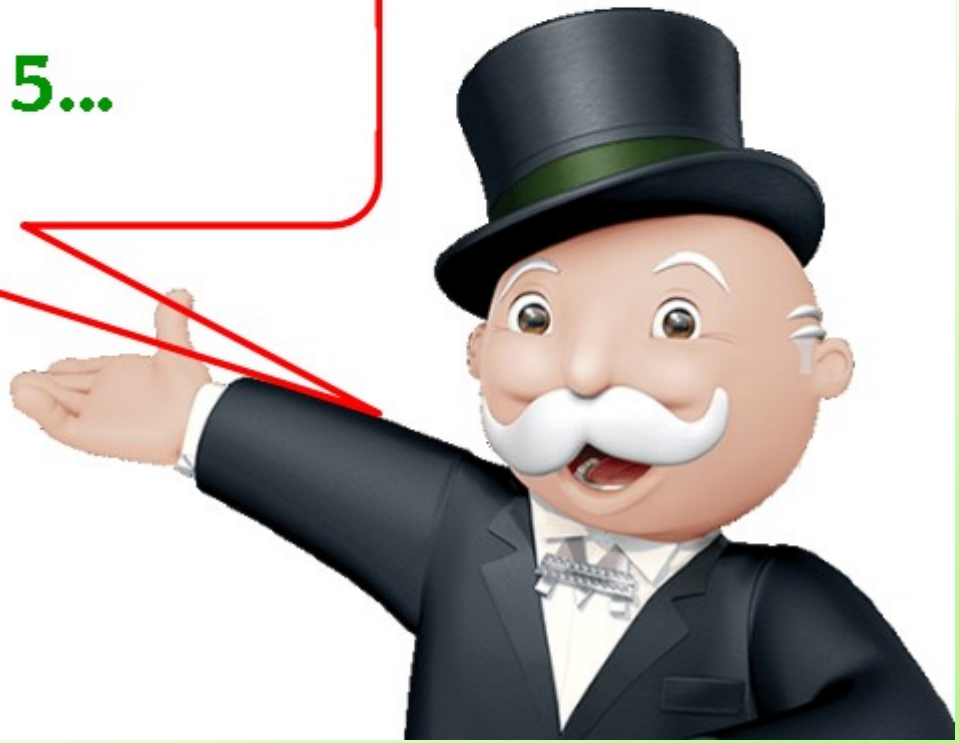

1 dizaine... 2 dizaines... 3 dizaines... 4 dizaines... Il reste 5 unités

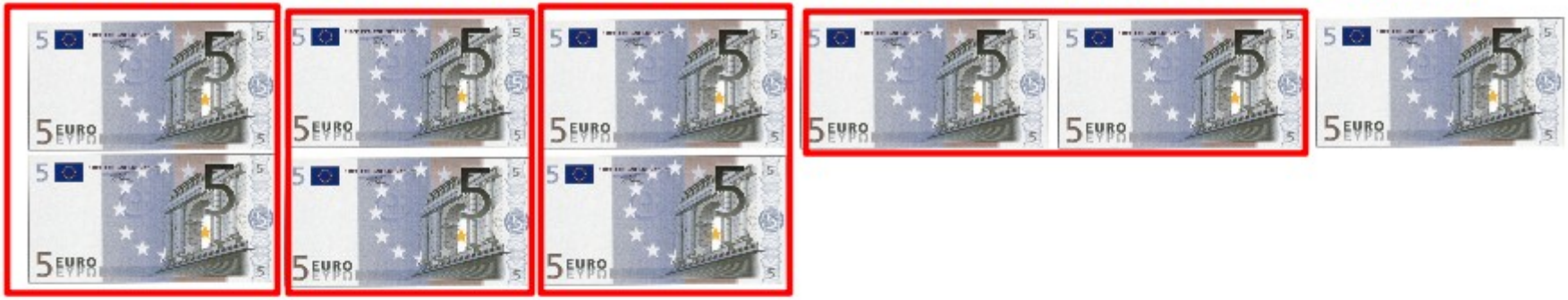

4 dizaines et il reste 5 unités
donc 45 € !

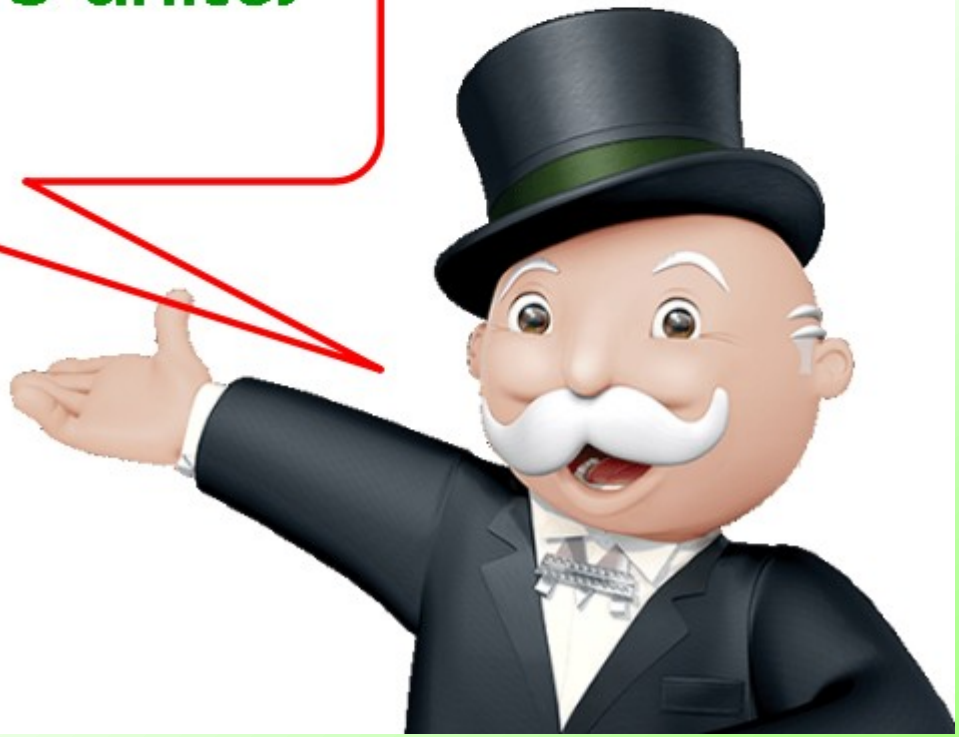

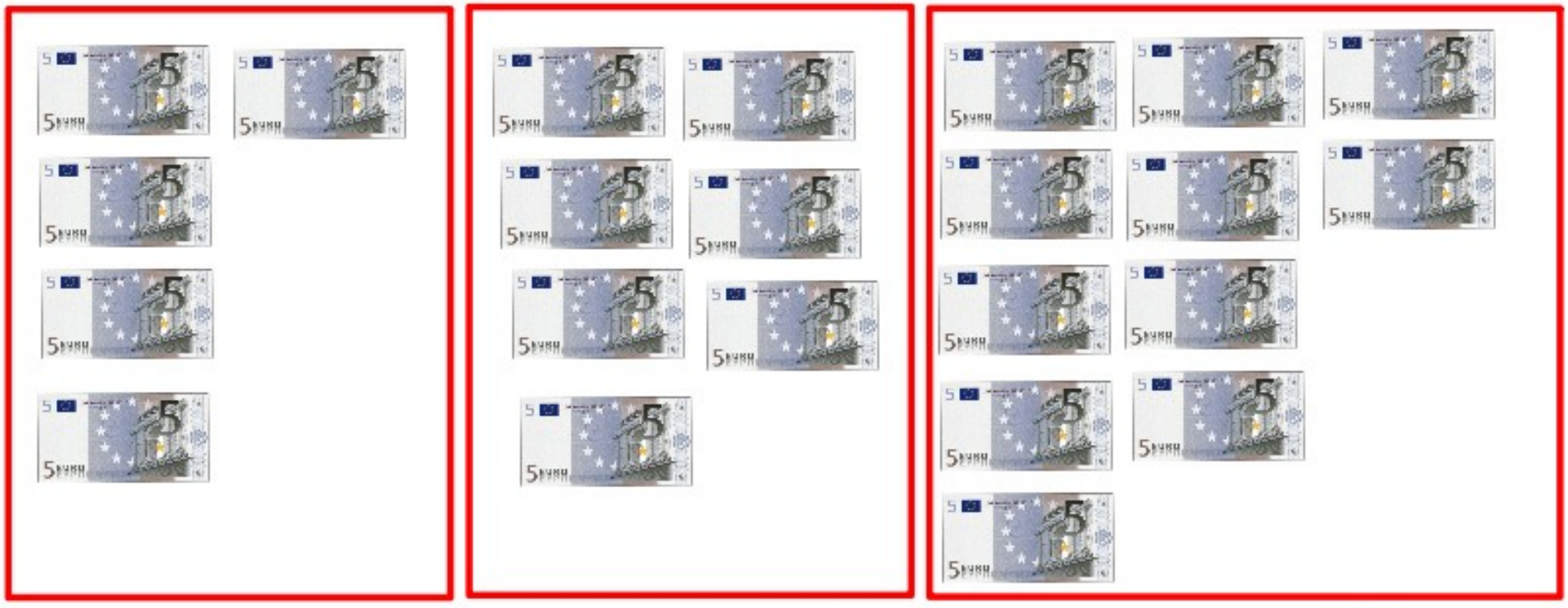

Entraîne-toi !

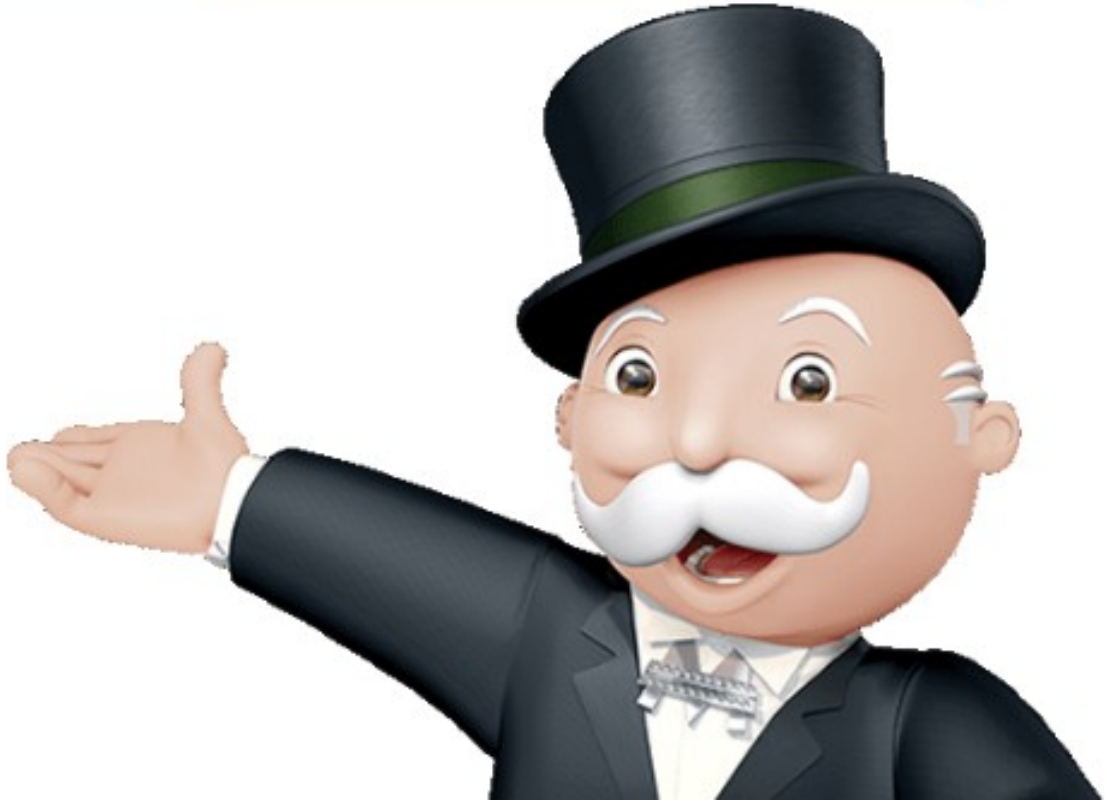

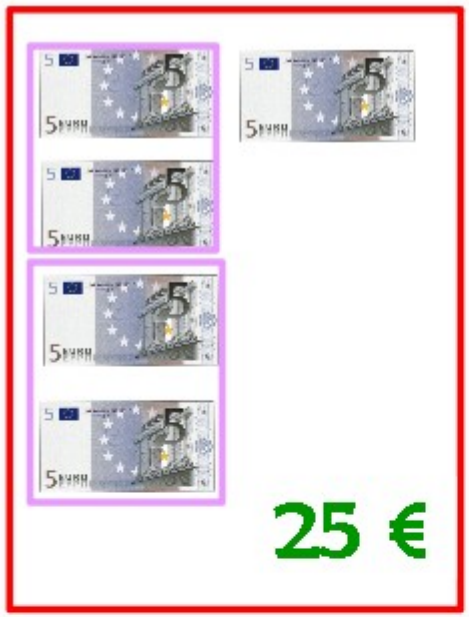

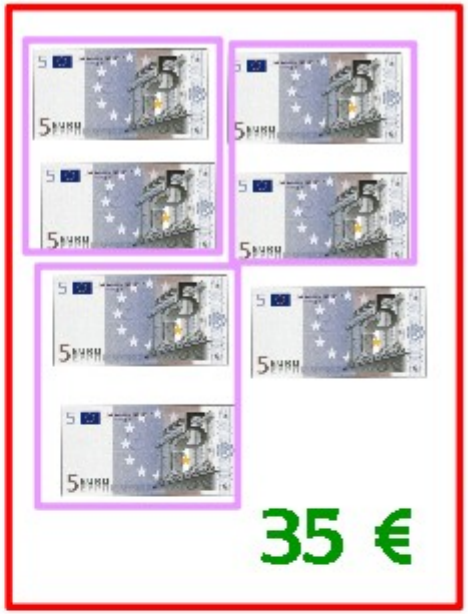

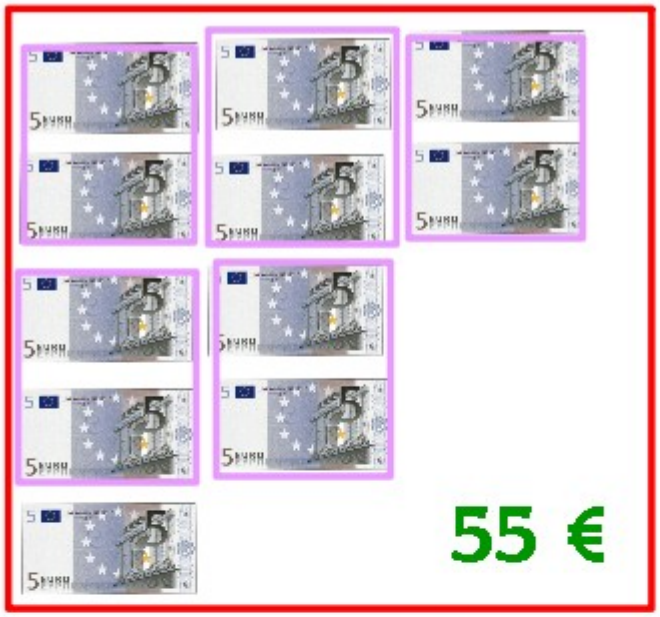

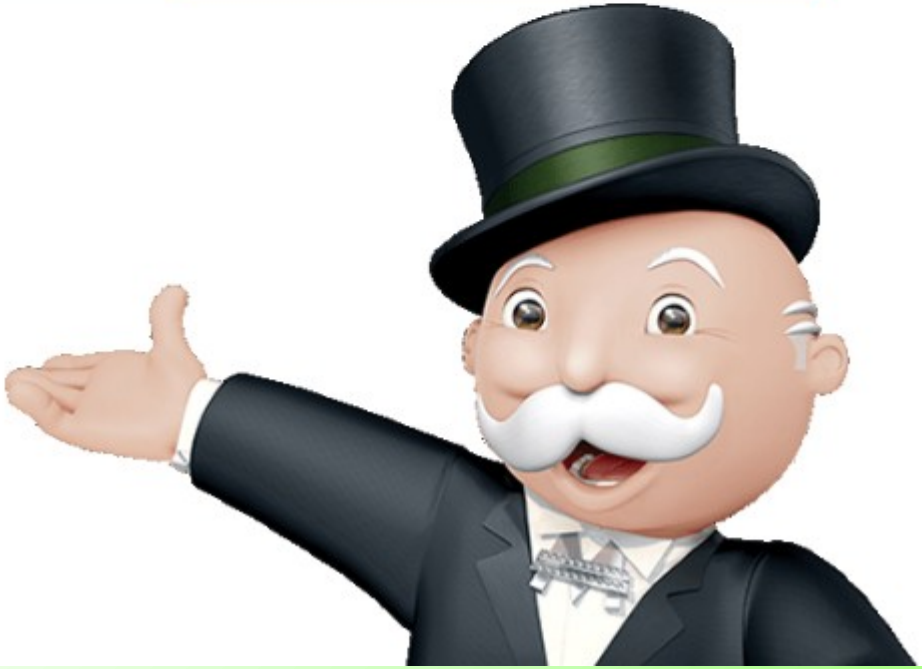

Tu as trouvé ?

Compris ? Alors direction le quiz ! Aujourd'hui, nous travaillerons principalement avec les dizaines.... et demain les billets de 5 € !

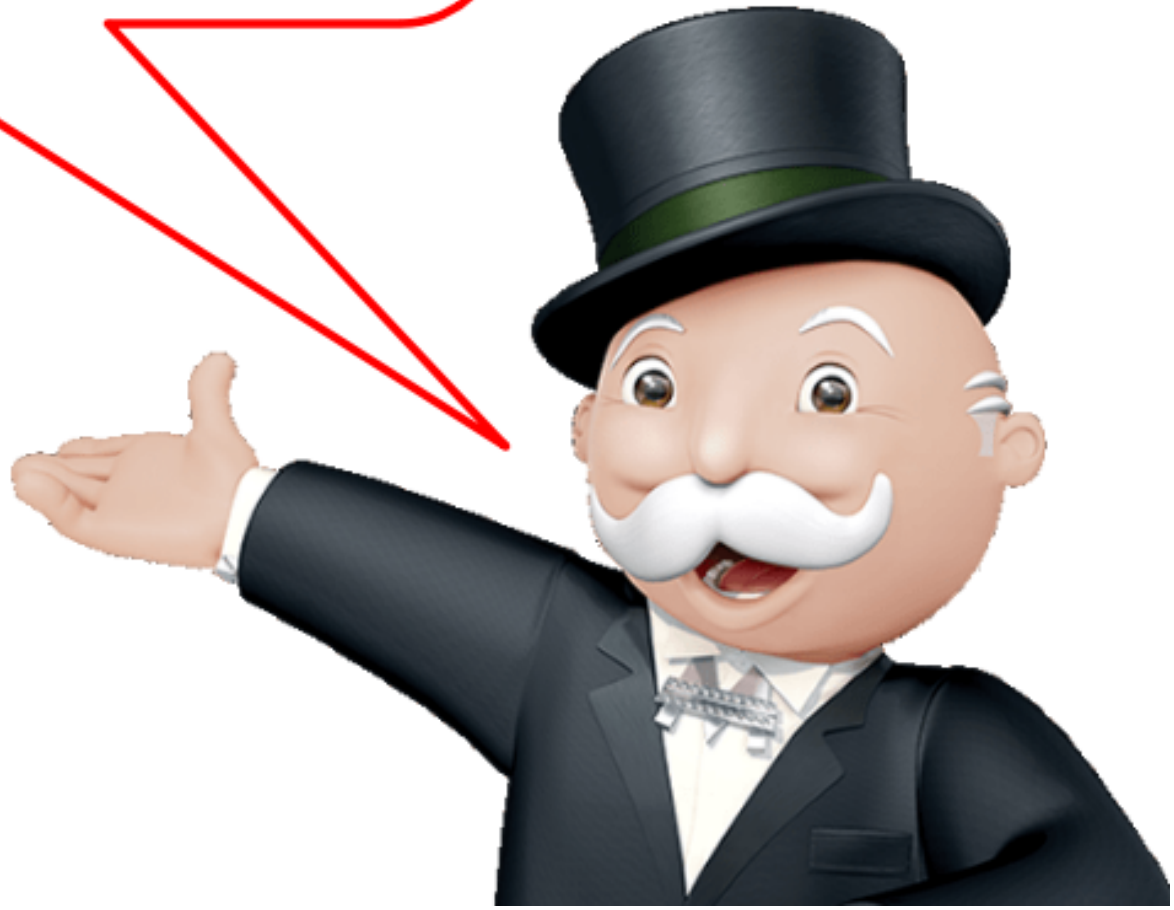