Élève : _____

_____

MS

0	1	2	3	4	5

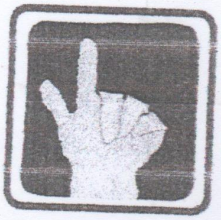

Je repasse sur les chiffres, avec mon doigt magique !!

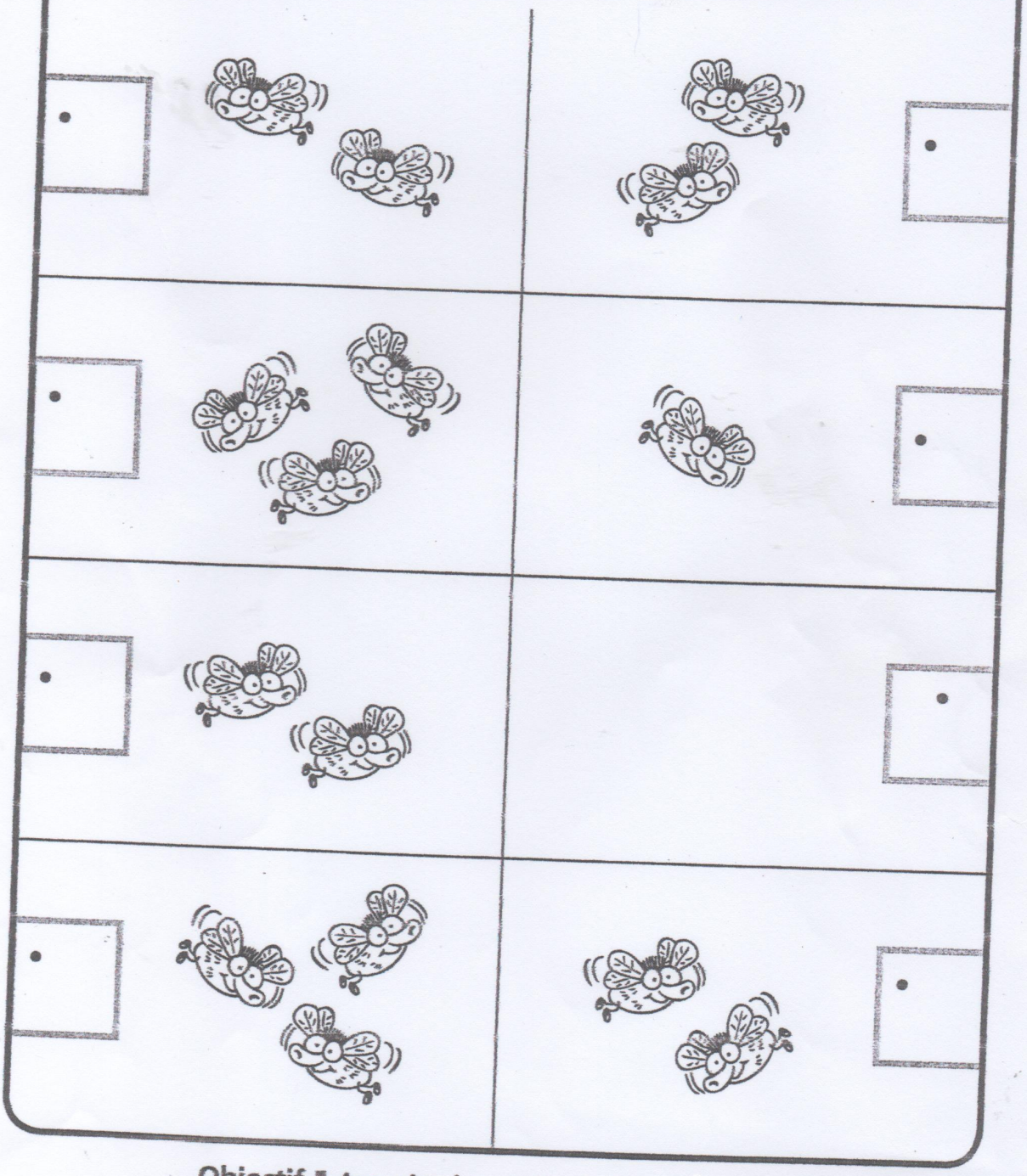

3e Niveau

Compte les mouches dans chaque case et écris le chiffre correspondant à la quantité dans le petit carré. Démarre sur le trou de Timothée.

Objectif Associer le cardinal d'un ensemble et le nombre d'éléments de cet ensemble.

TIMOTHÉE LE PETIT SERPENT • Éditions Jocatop® - Morières-les-Avignon